Repártelo

Nombre: _____ Fecha: _____

Reparte el montón por igual en los cestos. Escribe cuántos toca a cada uno.

1

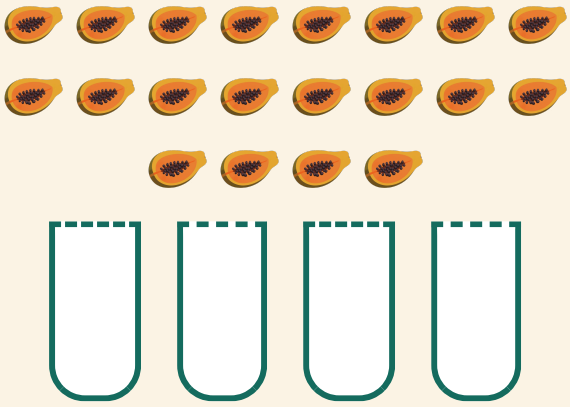

20 ÷ 4 = ☐

2

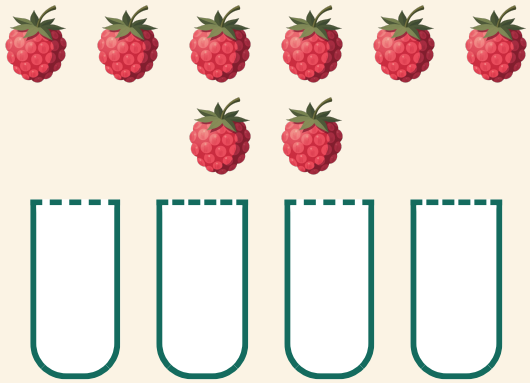

8 ÷ 4 = ☐

3

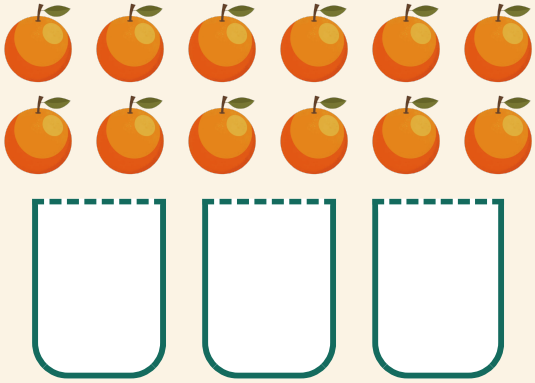

12 ÷ 3 = ☐

4

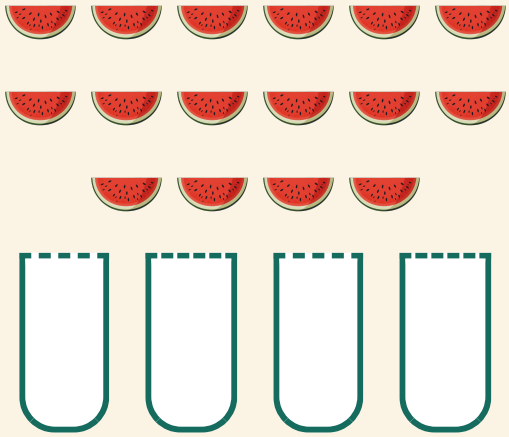

16 ÷ 4 = ☐