Suma los dibujos

Nombre: _____ Fecha: _____

Cuenta los dos grupos. Escribe cuántos hay en total.

1

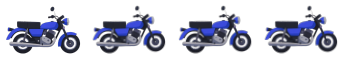 + 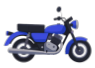 = ☐

2

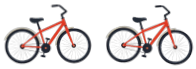 + 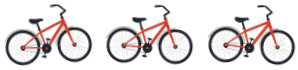 = ☐

3

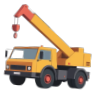 + 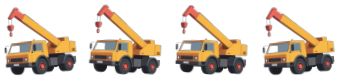 = ☐

4

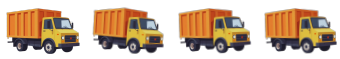 + 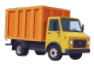 = ☐

5

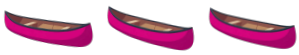 + 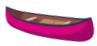 = ☐