Cuenta en grupos

Nombre: _____ Fecha: _____

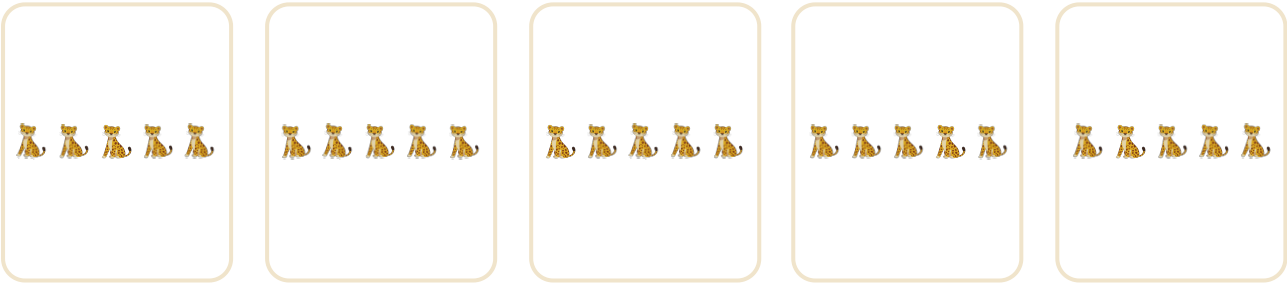

Cada cuadro tiene la misma cantidad. Cuenta y escribe el total acumulado.

5