Jaa reilusti

Nimi: _____ Päivämäärä: _____

Jaa kasa tasan laatikoihin. Kirjoita, montako kukin saa.

1

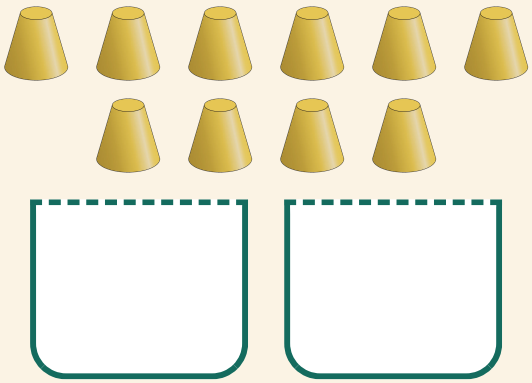

10 ÷ 2 = ☐

2

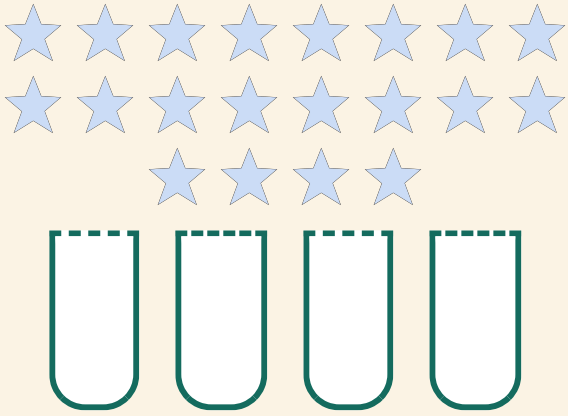

20 ÷ 4 = ☐

3

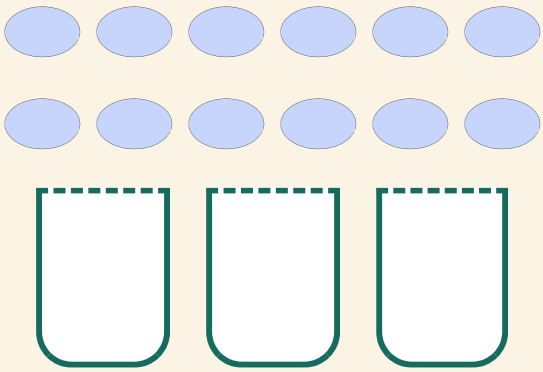

12 ÷ 3 = ☐

4

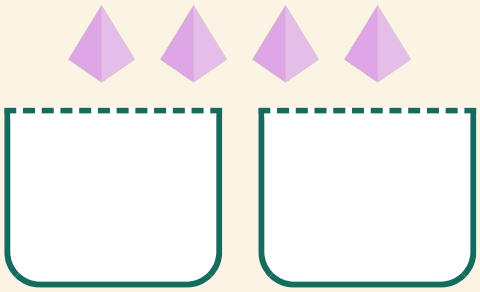

4 ÷ 2 = ☐