Vaikeat ryhmät

Nimi: _____ Päivämäärä: _____

Laske yhtä suuret ryhmät. Täydennä kertolasku.

1

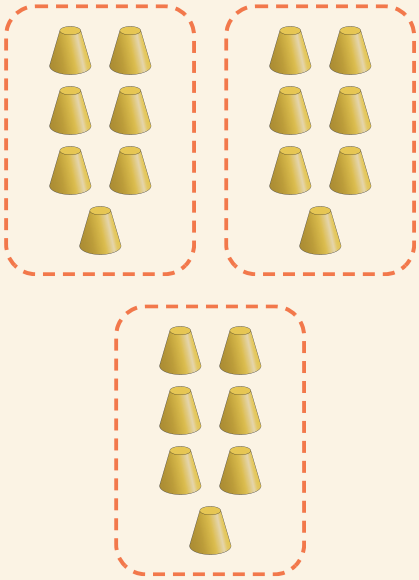

$3 \times 7 =$ ☐

2

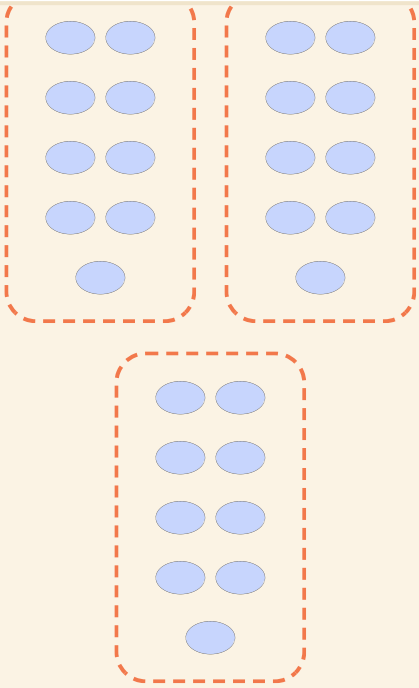

$3 \times 9 =$ ☐

3

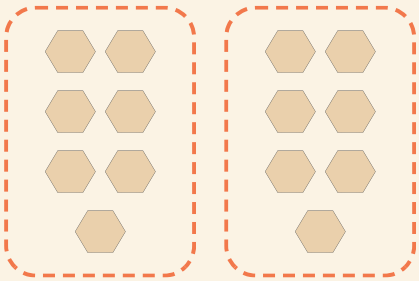

$2 \times 7 =$ ☐

4

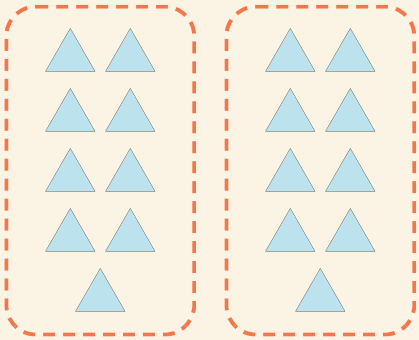

$2 \times 9 =$ ☐