Kuvien yhteenlasku

Nimi: _____ Päivämäärä: _____

Laske molemmat ryhmät. Kirjoita, montako kaikkiaan.

1

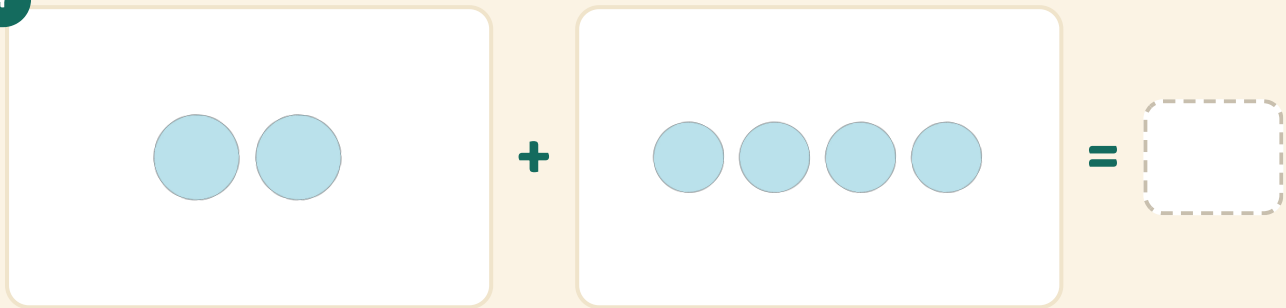

2

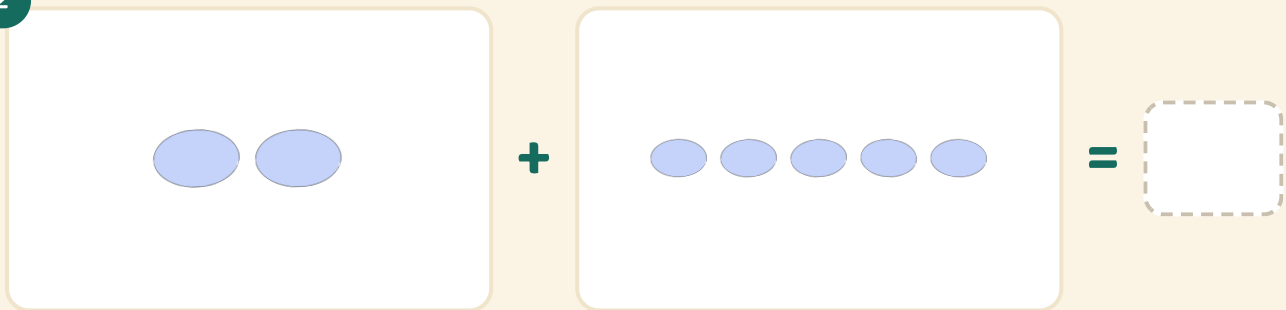

3

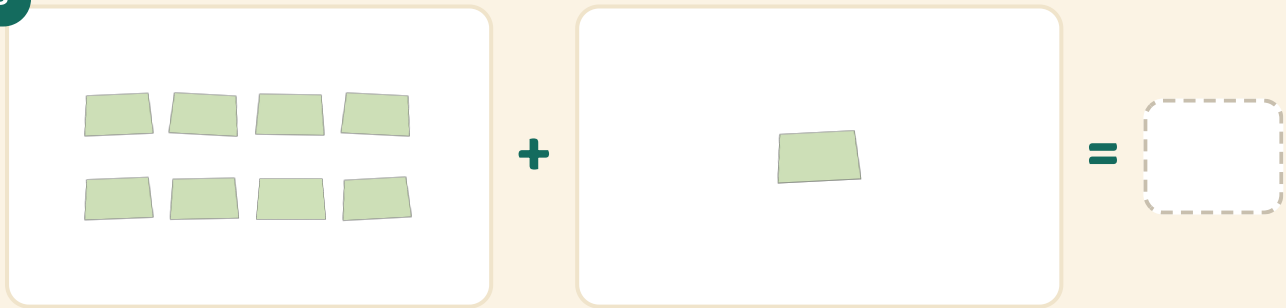

4

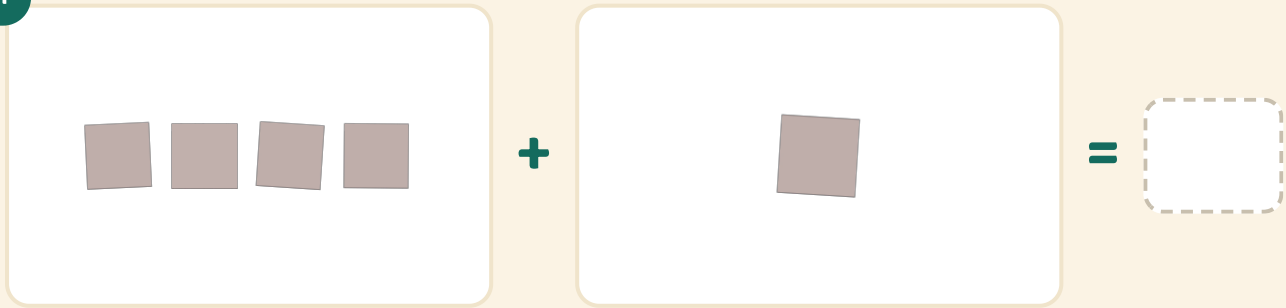