Additionner les images

Prénom: _____ Date: _____

Compte les deux groupes. Écris combien il y en a en tout.

1

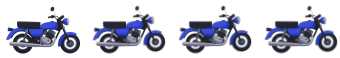 + 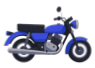 = ☐

2

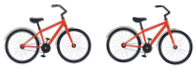 + 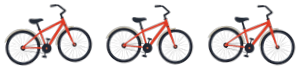 = ☐

3

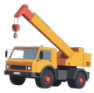 + 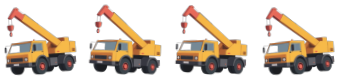 = ☐

4

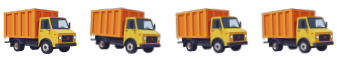 + 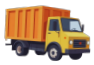 = ☐

5

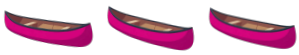 + 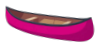 = ☐