Combien de temps passé ?

Prénom: _____ Date: _____

Compare les deux horloges. Écris combien d'heures se sont passées.

1

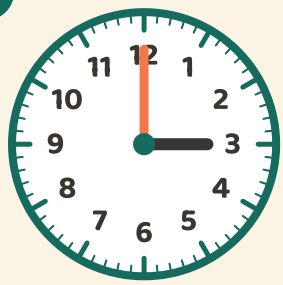

→

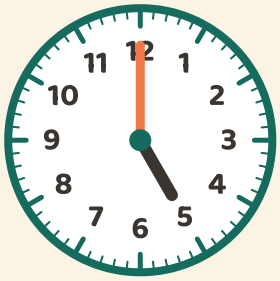

2

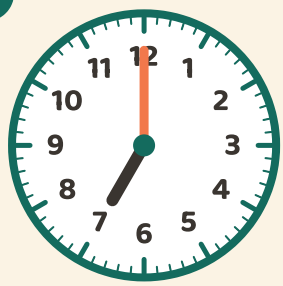

→

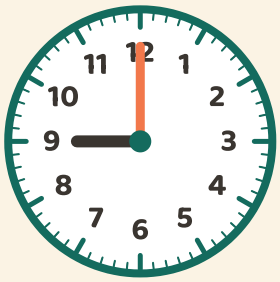

3

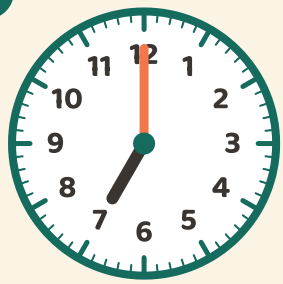

→

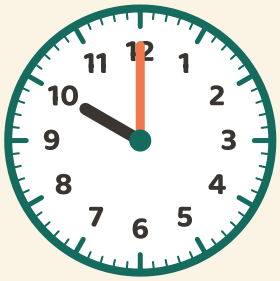

4

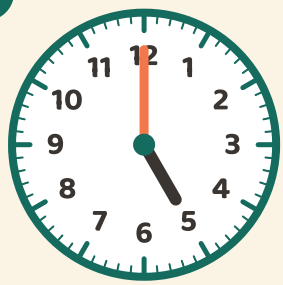

→

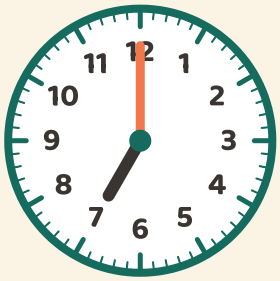