Compter par groupes

Prénom: _____ Date: _____

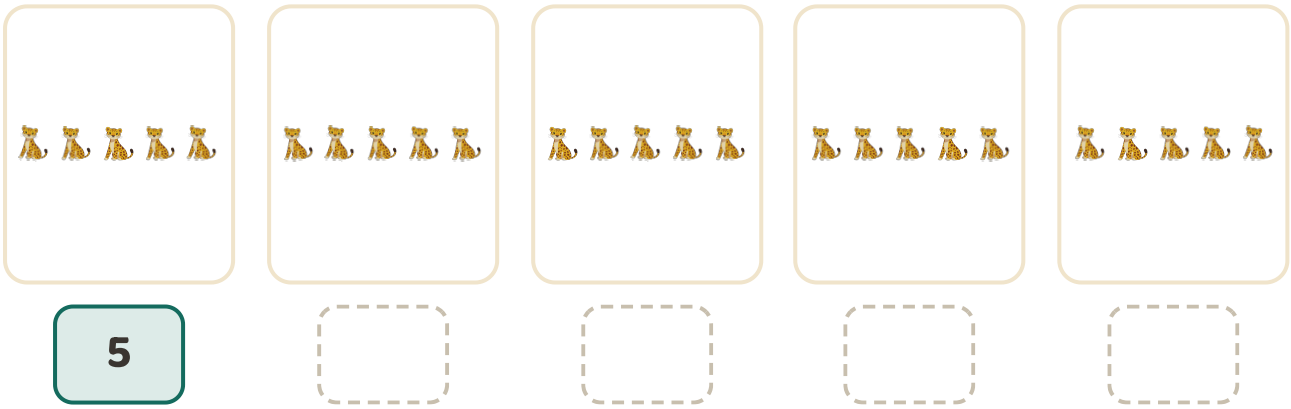

Chaque case a la même quantité. Compte par bonds et écris le total.

5				