Addiziona le immagini

Nome: _____ Data: _____

Conta i due gruppi. Scrivi quanti sono in tutto.

1

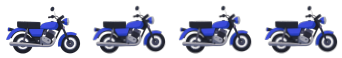 + 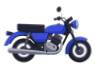 = ☐

2

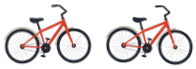 + 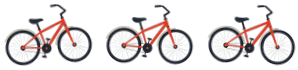 = ☐

3

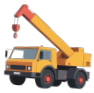 + 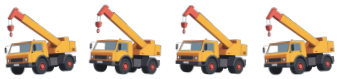 = ☐

4

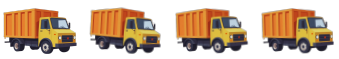 + 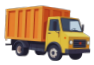 = ☐

5

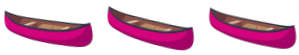 + 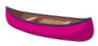 = ☐