Maggiore, minore o uguale?

Nome: _____ Data: _____

Confronta i due gruppi. Cerchia il simbolo giusto.

1

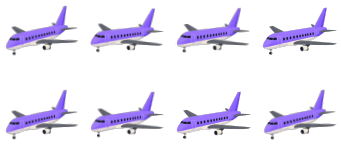

> = <

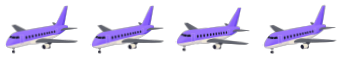

2

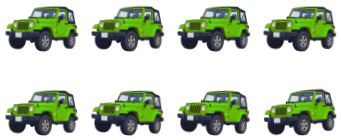

> = <

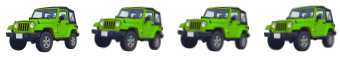

3

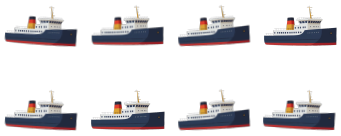

= < >

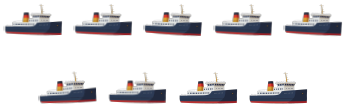

4

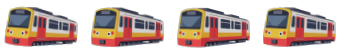

< = >

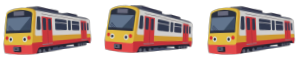