Quanti in tutto?

Nome: _____ Data: _____

Conta insieme i due gruppi. Scrivi quanti sono in tutto.

1

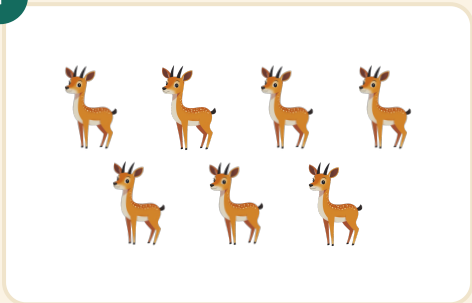

+

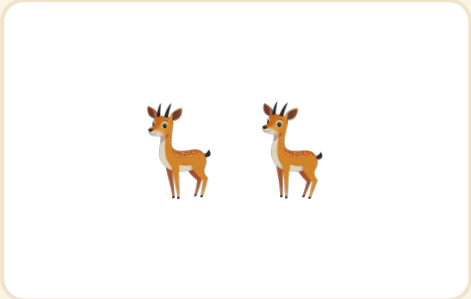

=

2

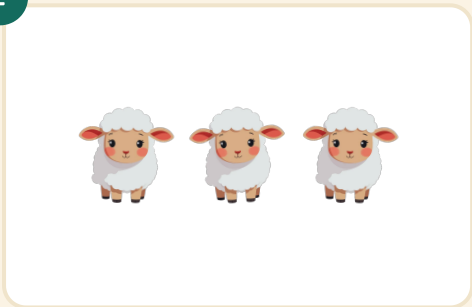

+

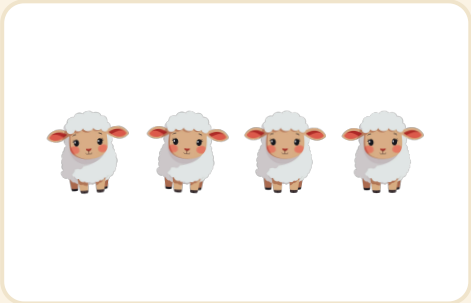

=

3

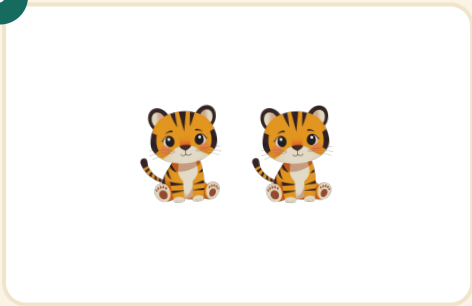

+

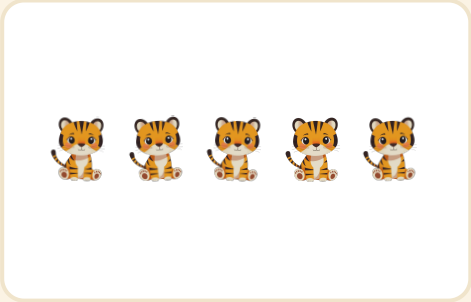

=

4

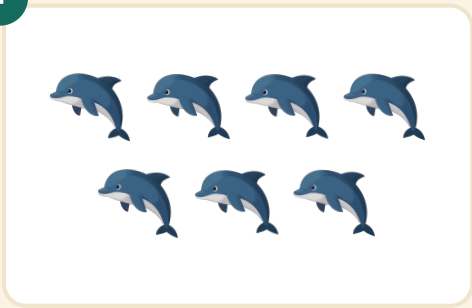

+

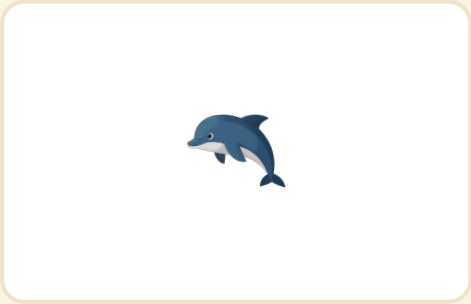

=