Frazione del gruppo

Nome: _____ Data: _____

Cerchia la frazione delle immagini. Scrivi quante sono.

1

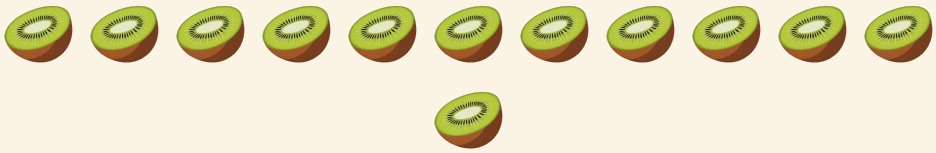

$\frac{1}{4}$

2

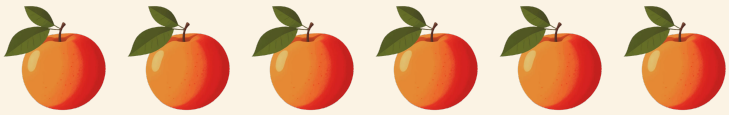

$\frac{1}{3}$

3

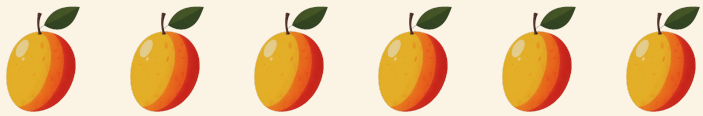

$\frac{1}{3}$

4

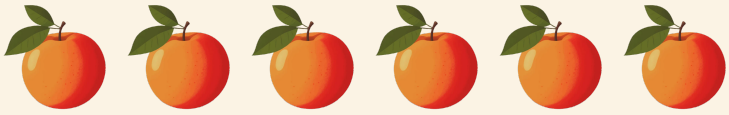

$\frac{1}{2}$