Quanto tempo è passato?

Nome: _____ Data: _____

Confronta i due orologi. Scrivi quante ore sono passate.

1

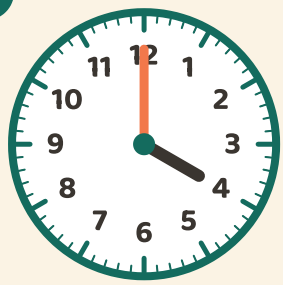

→

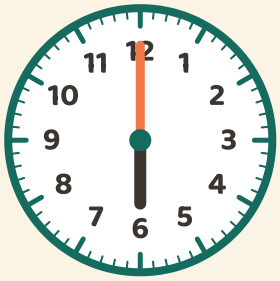

2

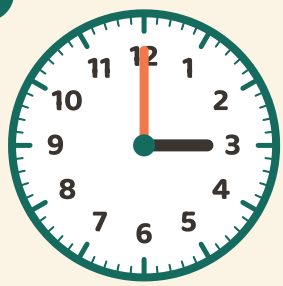

→

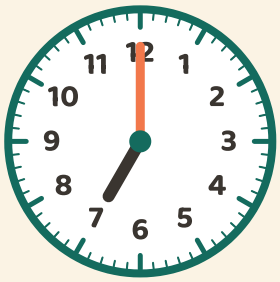

3

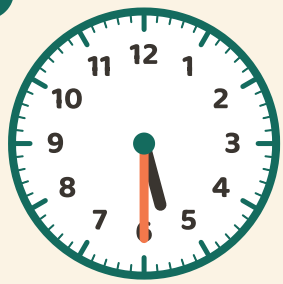

→

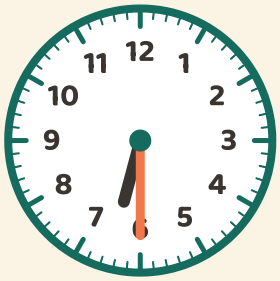

4

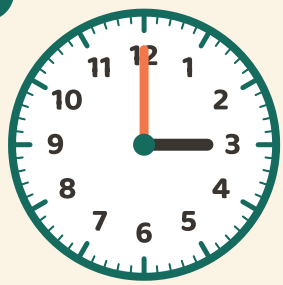

→

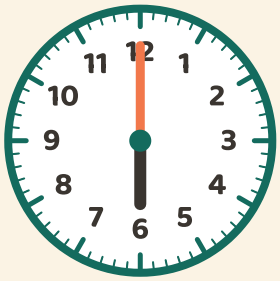