Conta a gruppi

Nome: _____ Data: _____

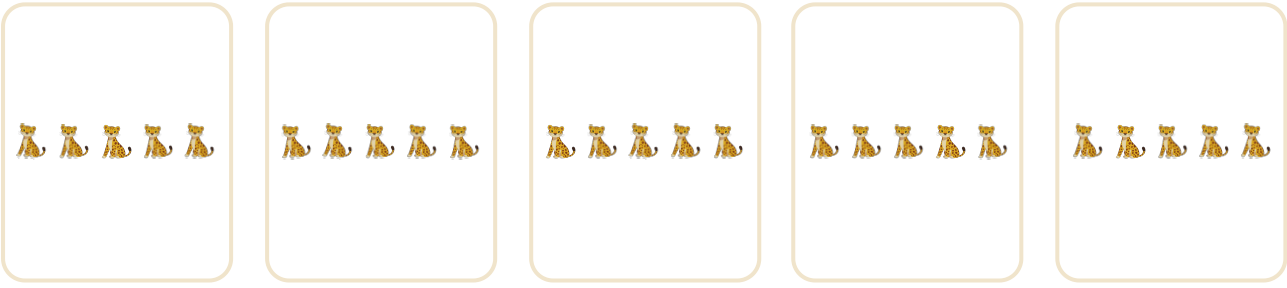

Ogni riquadro ha la stessa quantità. Conta a salti e scrivi il totale.

5				