Conta sulla griglia

Nome: _____ Data: _____

Conta le immagini nella griglia. Scrivi il numero.

1

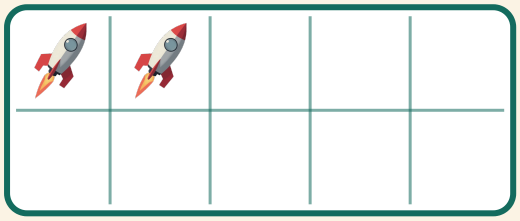

2

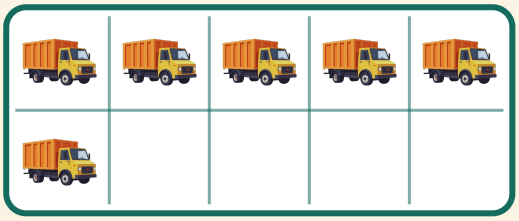

3

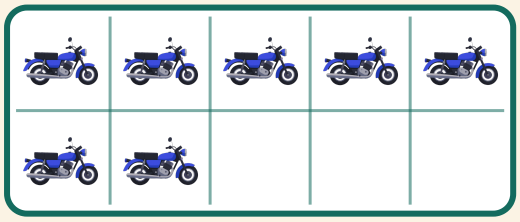

4

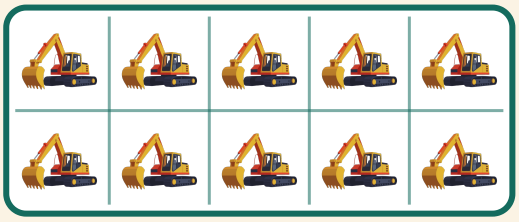