Elk plaatje is 5

Naam: _____ Datum: _____

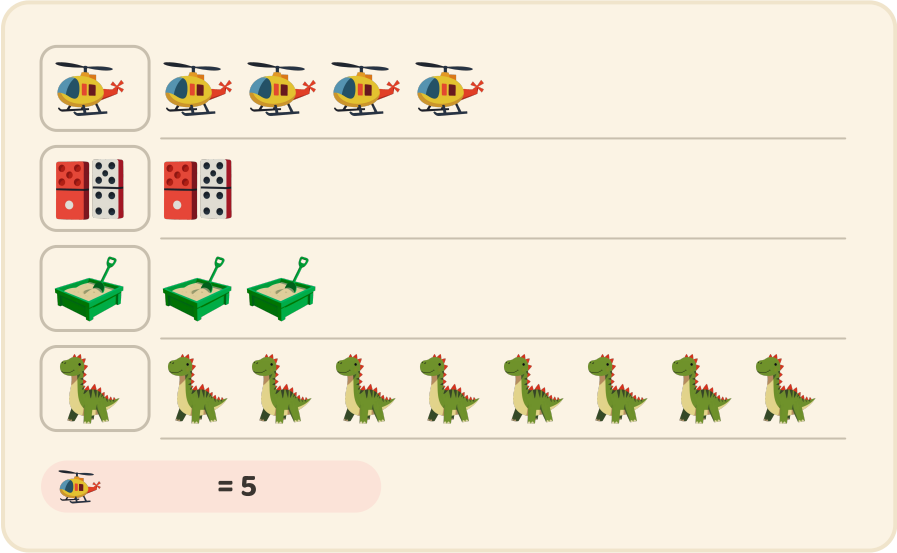

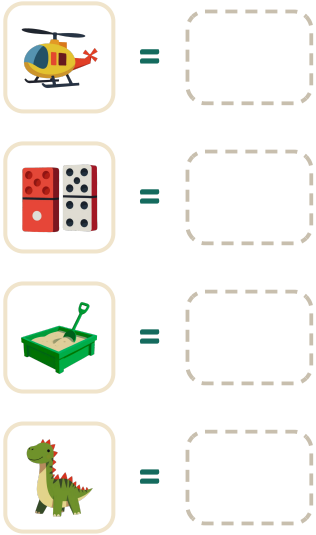

Elk plaatje staat voor 5! Schrijf het echte aantal voor elke rij.