Hoeveel tijd verstreek?

Naam: _____ Datum: _____

Vergelijk de twee klokken. Schrijf op hoeveel uur er verstreek.

1

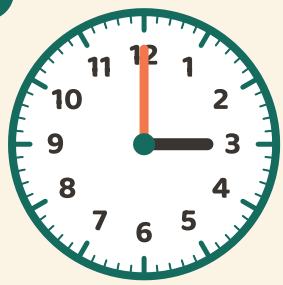

→

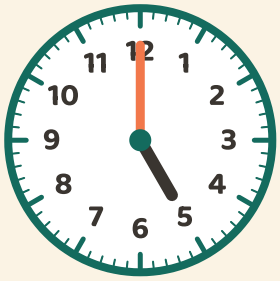

2

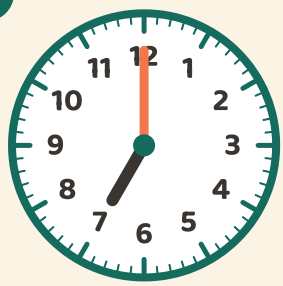

→

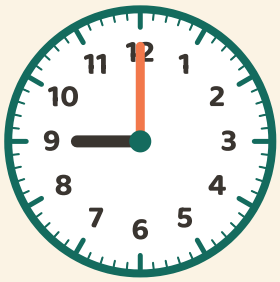

3

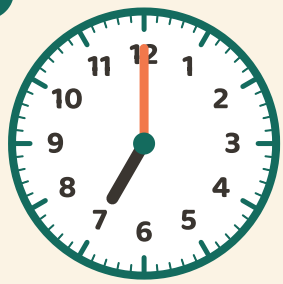

→

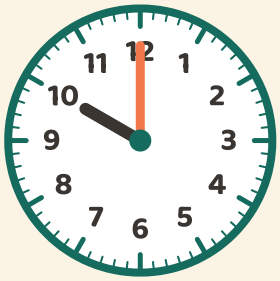

4

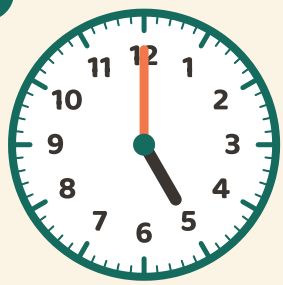

→

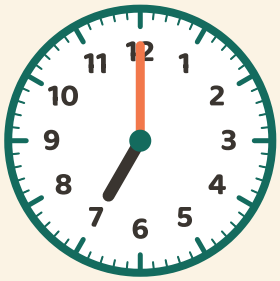