Meten met de liniaal

Naam: _____ Datum: _____

Elk voorwerp begint bij 0. Lees de liniaal en schrijf op hoeveel eenheden lang het is.

1

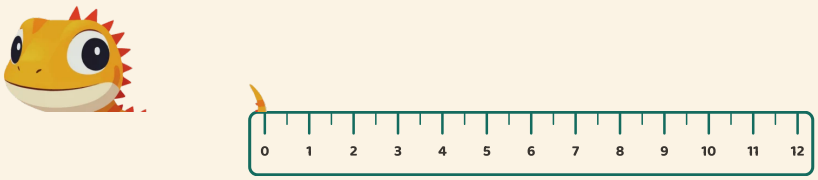

2

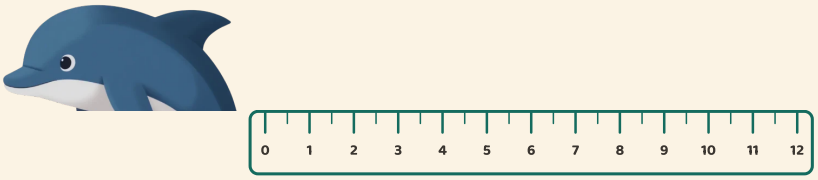

3

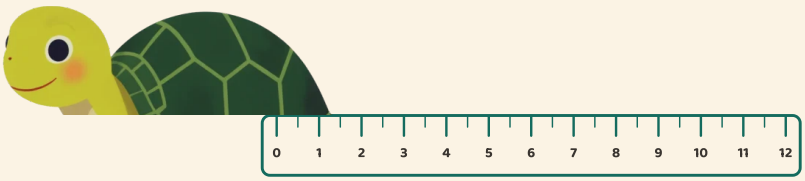

4

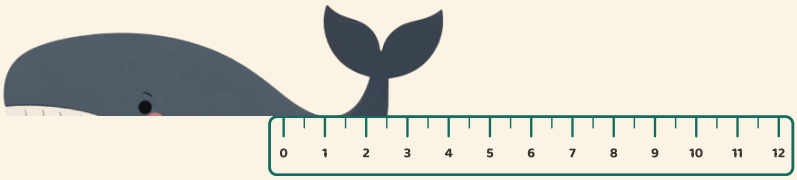