Hoeveel langer?

Naam: _____ Datum: _____

Meet beide voorwerpen. Schrijf op hoeveel eenheden langer er één is.

1

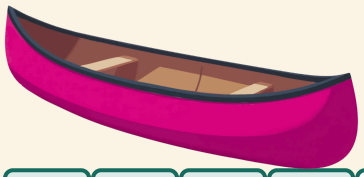

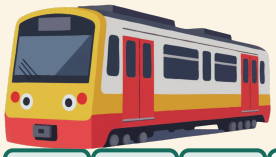

Δ

2

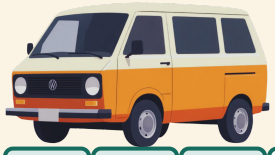

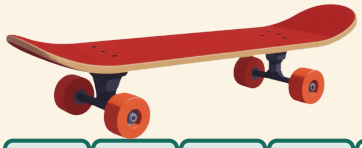

Δ