Plaatjes optellen

Naam: _____ Datum: _____

Tel beide groepen. Schrijf op hoeveel het er samen zijn.

1

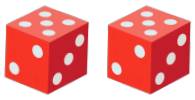 + 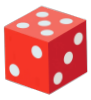 = ☐

2

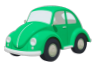 + 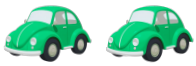 = ☐

3

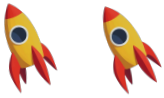 + 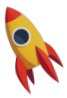 = ☐

4

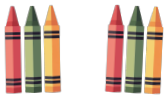 + 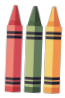 = ☐

5

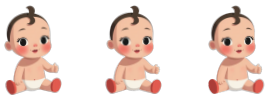 + 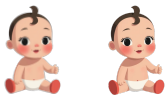 = ☐