Schattenjacht

Volg de aanwijzingen en vind de schat!

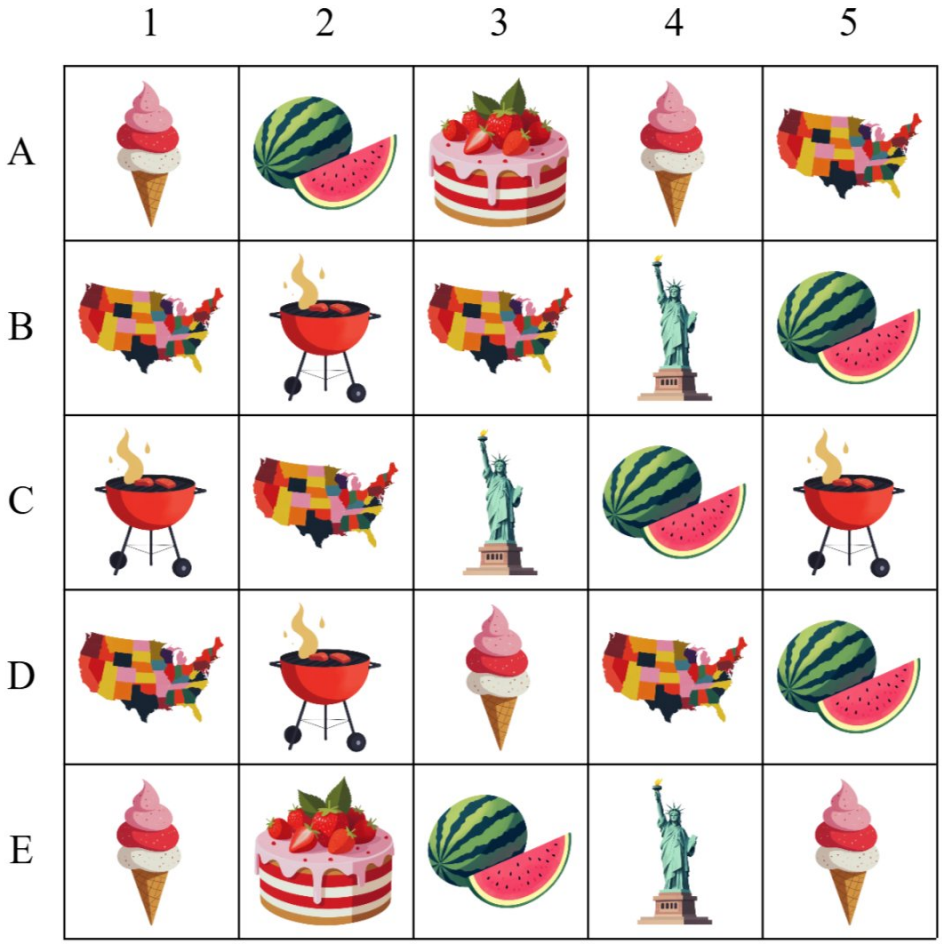

Begin bij E5.
Ga omhoog 2 vakken.
Ga naar links 1 vak.
Ga naar links 2 vakken.
Ga naar rechts 3 vakken Waar is de schat?

Made with LessonCraftStudio.com