Schattenjacht

Volg de aanwijzingen en vind de schat!

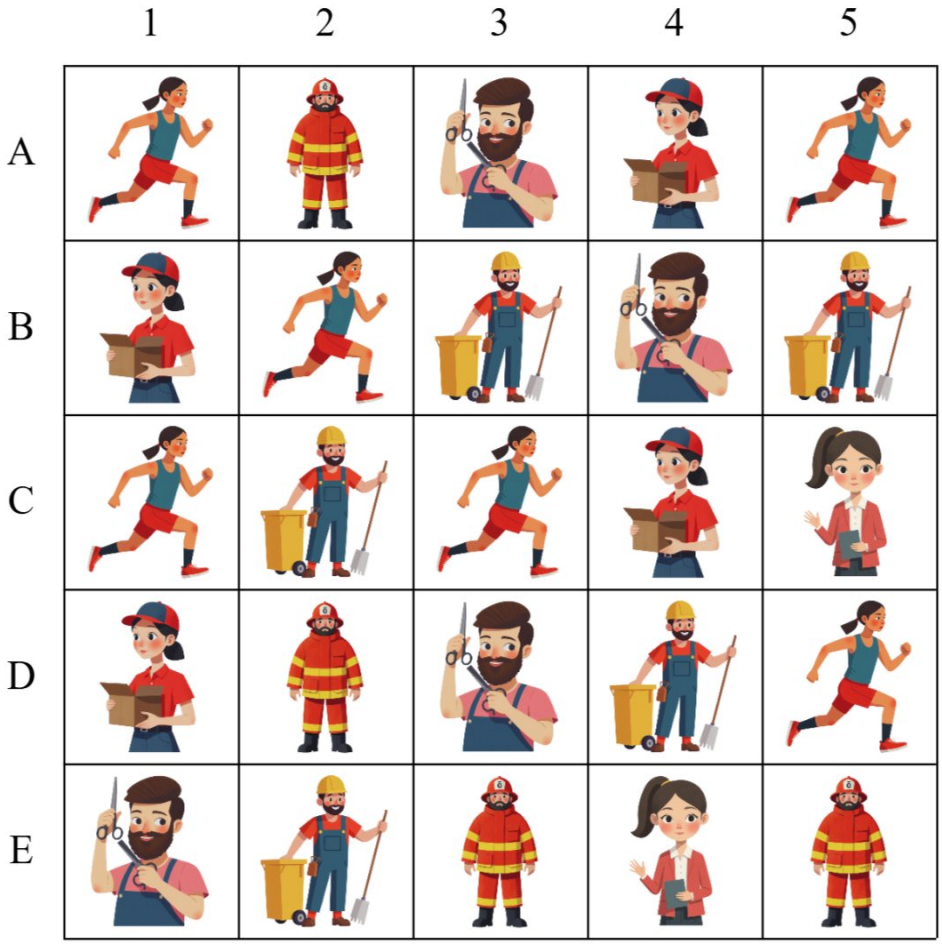

Begin bij C1.
Ga omlaag 2 vakken.
Ga omhoog 3 vakken.
Ga naar rechts 3 vakken.
Ga omlaag 1 vak Waar is de schat?

Made with LessonCraftStudio.com