# Schattenjacht

## Volg de aanwijzingen en vind de schat!

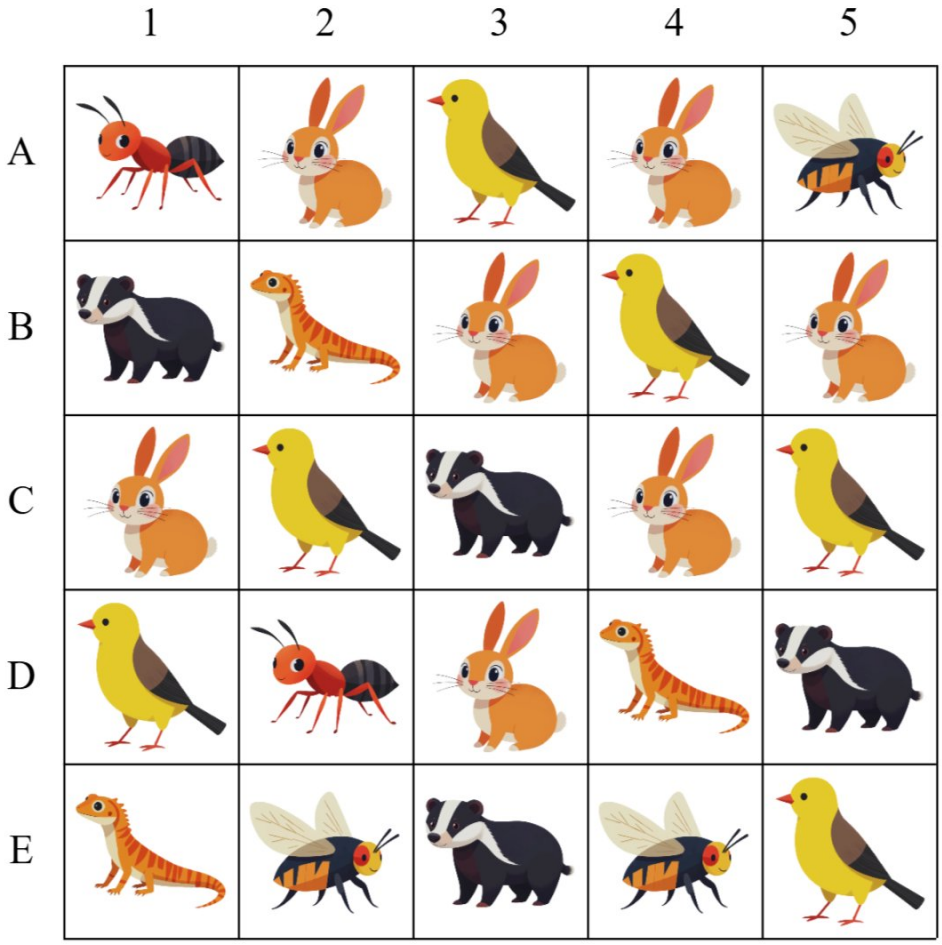

Begin bij A2.
Ga omlaag 2 vakken.
Ga naar links 1 vak.
Ga omlaag 2 vakken.
Ga omhoog 3 vakken Waar is de schat?

Made with LessonCraftStudio.com