Schattenjacht

Volg de aanwijzingen en vind de schat!

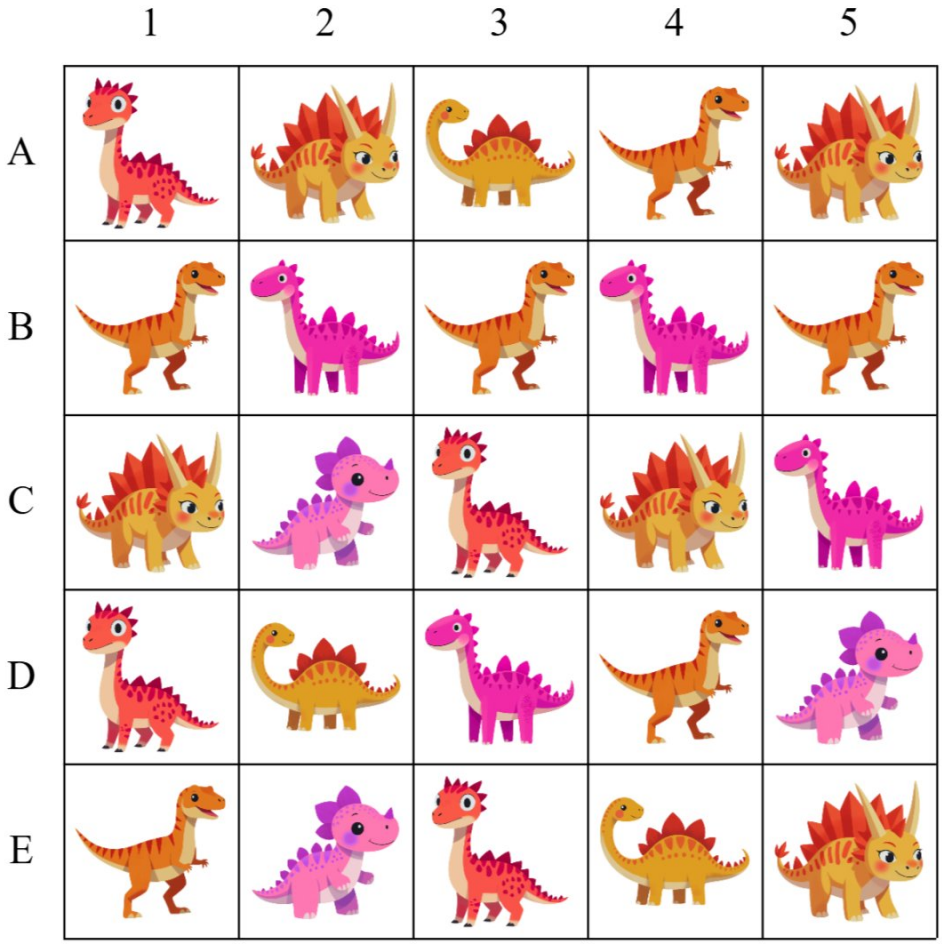

Begin bij A4.
Ga omlaag 1 vak.
Ga omhoog 1 vak.
Ga naar links 1 vak.
Ga naar links 2 vakken Waar is de schat?

Made with LessonCraftStudio.com