Schattenjacht

Volg de aanwijzingen en vind de schat!

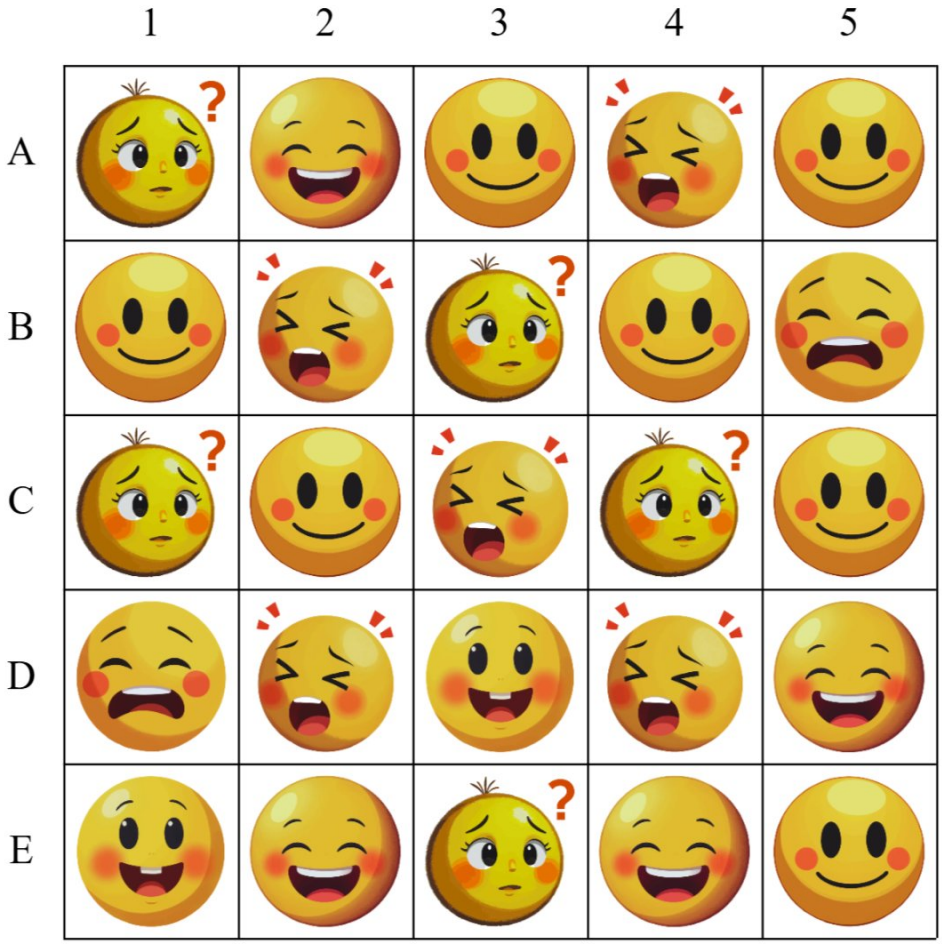

Begin bij D1.
Ga omhoog 3 vakken.
Ga omlaag 1 vak.
Ga omlaag 3 vakken.
Ga omhoog 1 vak Waar is de schat?

Made with LessonCraftStudio.com