Schattenjacht

Volg de aanwijzingen en vind de schat!

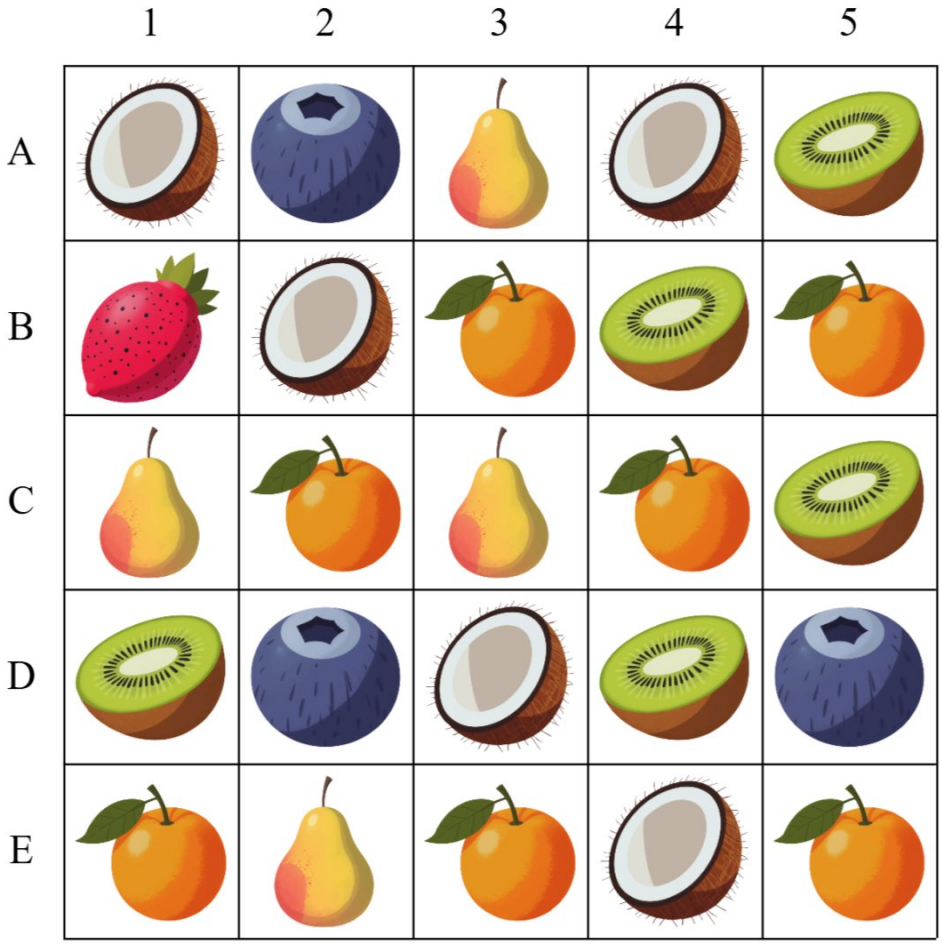

Begin bij B4.
Ga omlaag 2 vakken.
Ga omhoog 2 vakken.
Ga naar links 2 vakken.
Ga naar links 1 vak Waar is de schat?

Made with LessonCraftStudio.com