Schattenjacht

Volg de aanwijzingen en vind de schat!

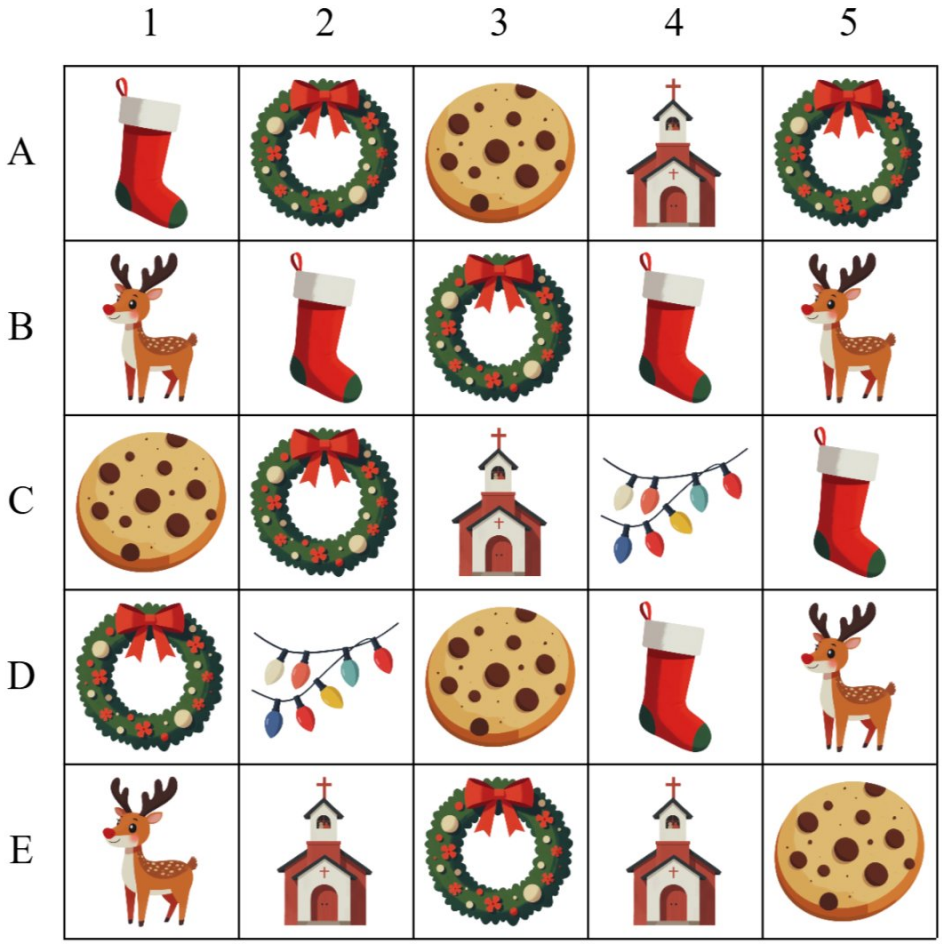

Begin bij A5.
Ga omlaag 3 vakken.
Ga omhoog 3 vakken.
Ga omlaag 3 vakken.
Ga omhoog 3 vakken Waar is de schat?

Made with LessonCraftStudio.com