# Schattenjacht

## Volg de aanwijzingen en vind de schat!

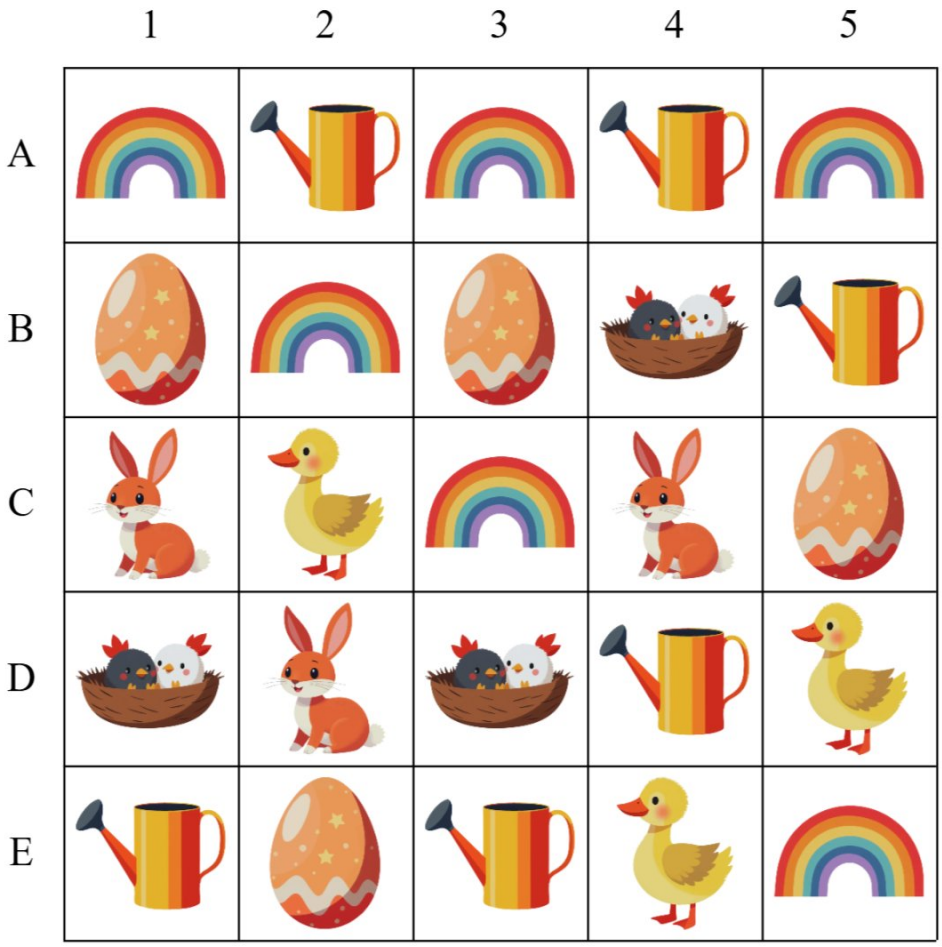

Begin bij E2.
Ga omhoog 1 vak.
Ga omhoog 1 vak.
Ga naar rechts 1 vak.
Ga naar links 2 vakken Waar is de schat?

Made with LessonCraftStudio.com