# Schattenjacht

## Volg de aanwijzingen en vind de schat!

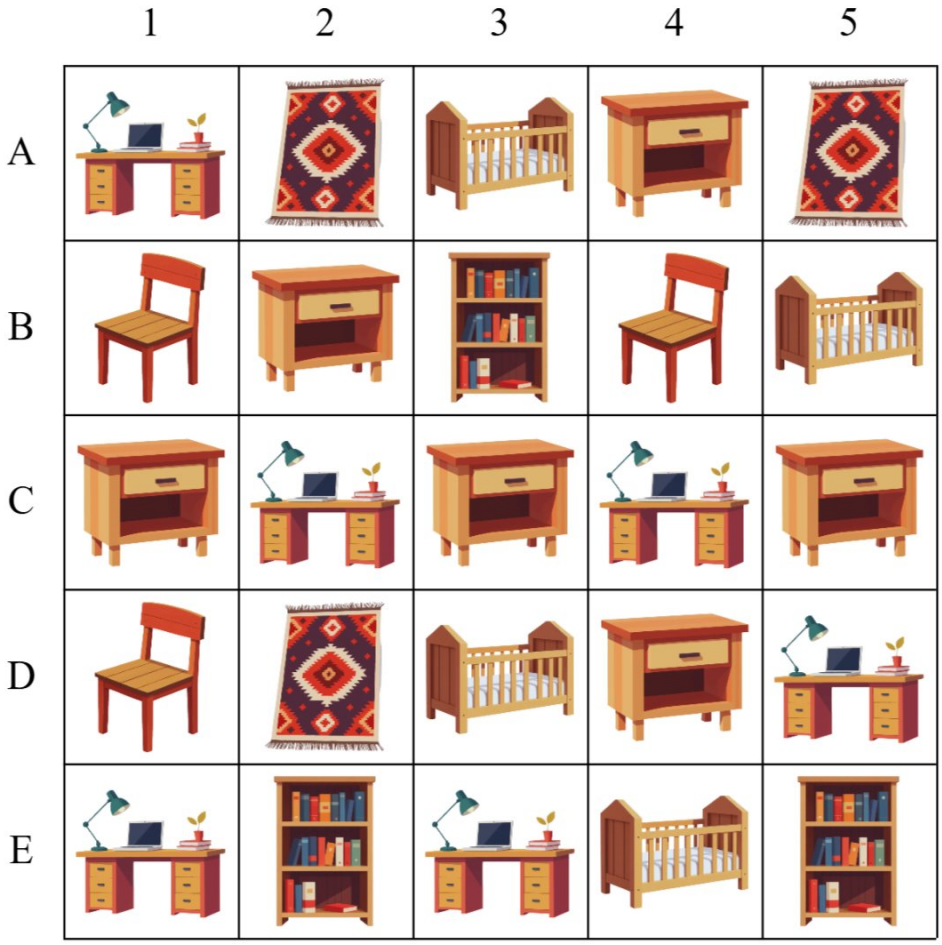

Begin bij B4.
Ga naar links 3 vakken.
Ga omlaag 2 vakken.
Ga naar rechts 3 vakken.
Ga omlaag 1 vak Waar is de schat?

Made with LessonCraftStudio.com