# Schattenjacht

## Volg de aanwijzingen en vind de schat!

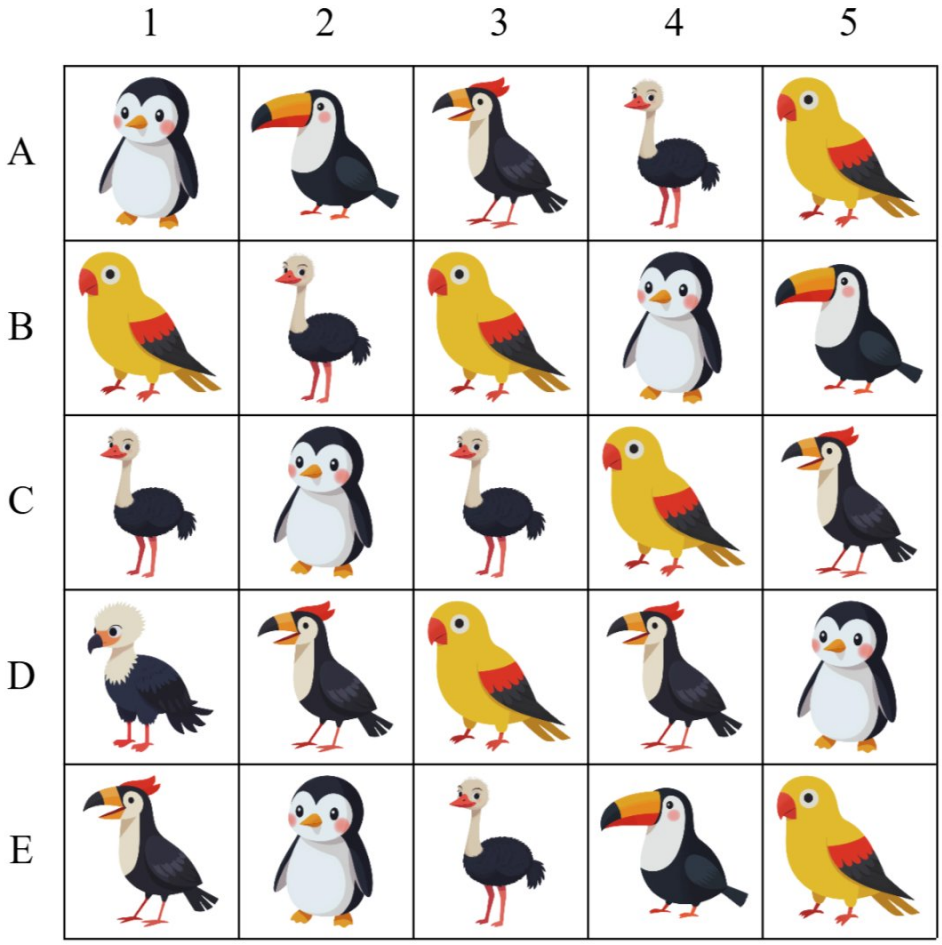

Begin bij D1.
Ga naar rechts 3 vakken.
Ga naar links 2 vakken.
Ga naar rechts 1 vak.
Ga omlaag 1 vak Waar is de schat?

Made with LessonCraftStudio.com