Schattenjacht

Volg de aanwijzingen en vind de schat!

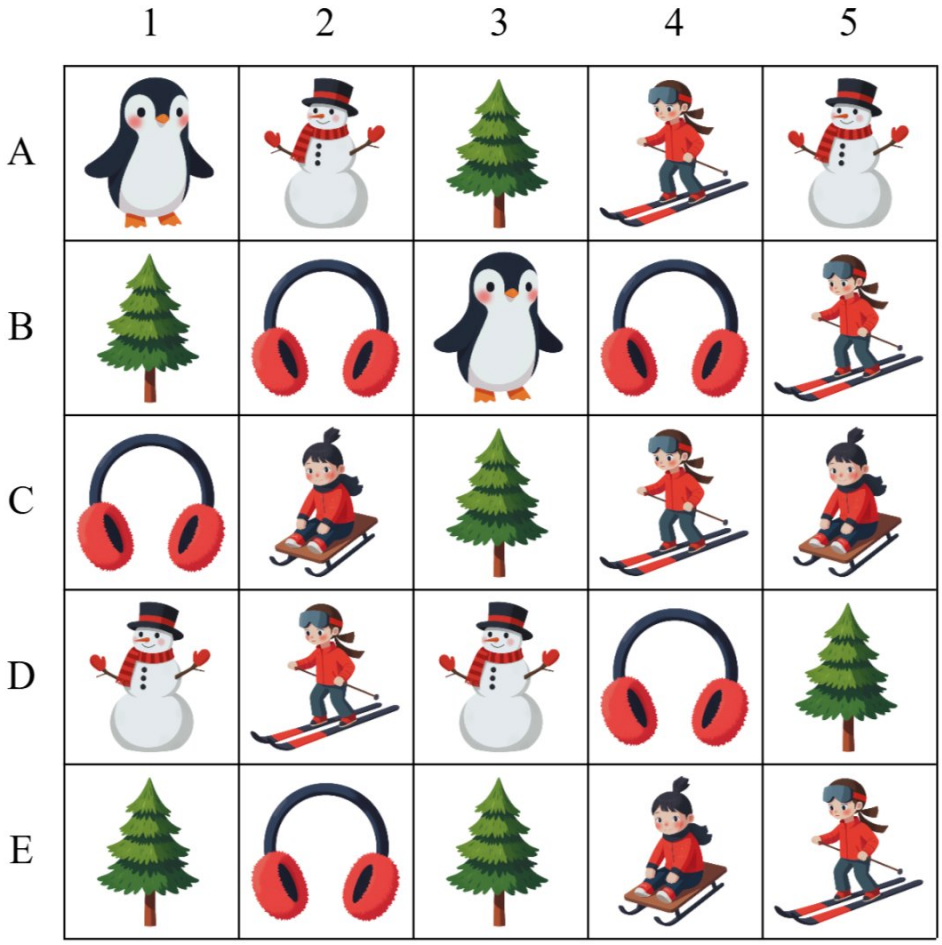

Begin bij C1.
Ga omhoog 1 vak.
Ga naar rechts 1 vak.
Ga naar rechts 3 vakken.
Ga naar links 3 vakken Waar is de schat?

Made with LessonCraftStudio.com