Schattenjacht

Volg de aanwijzingen en vind de schat!

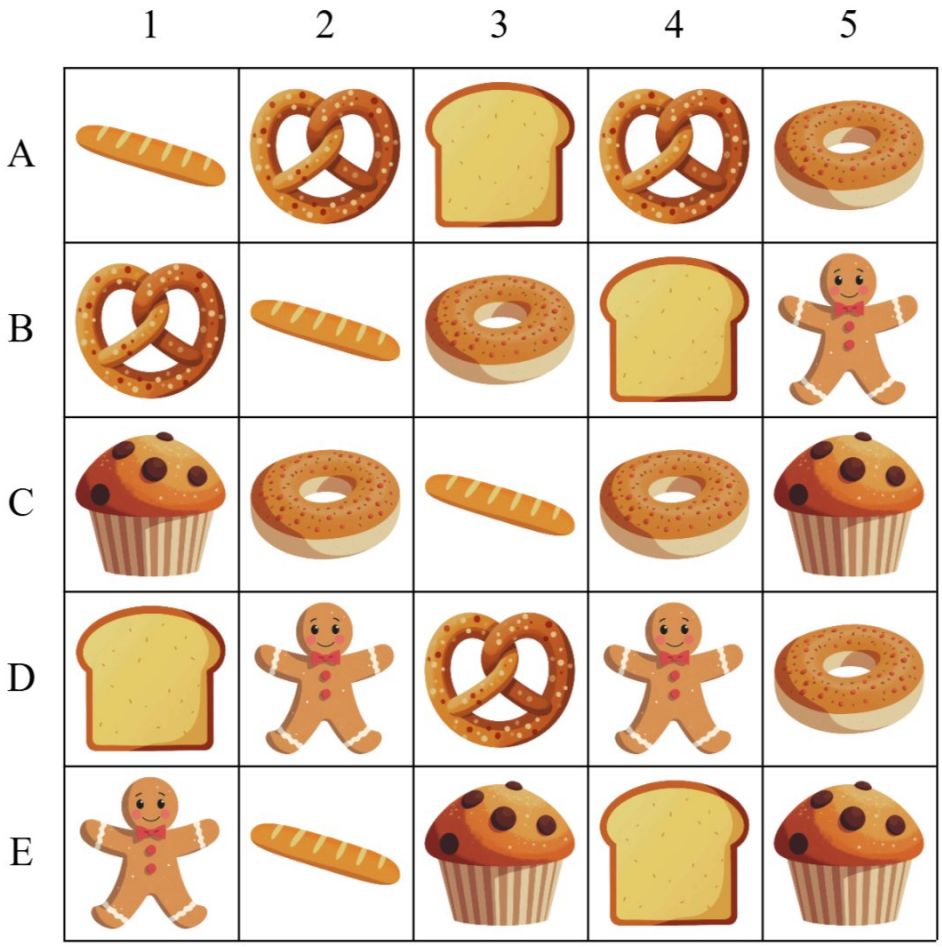

Begin bij A5.
Ga naar het westen 3 vakken.
Ga naar het zuiden 3 vakken.
Ga naar het noorden 3 vakken.
Ga naar het zuiden 2 vakken Waar is de schat?

Made with LessonCraftStudio.com