Schattenjacht

Volg de aanwijzingen en vind de schat!

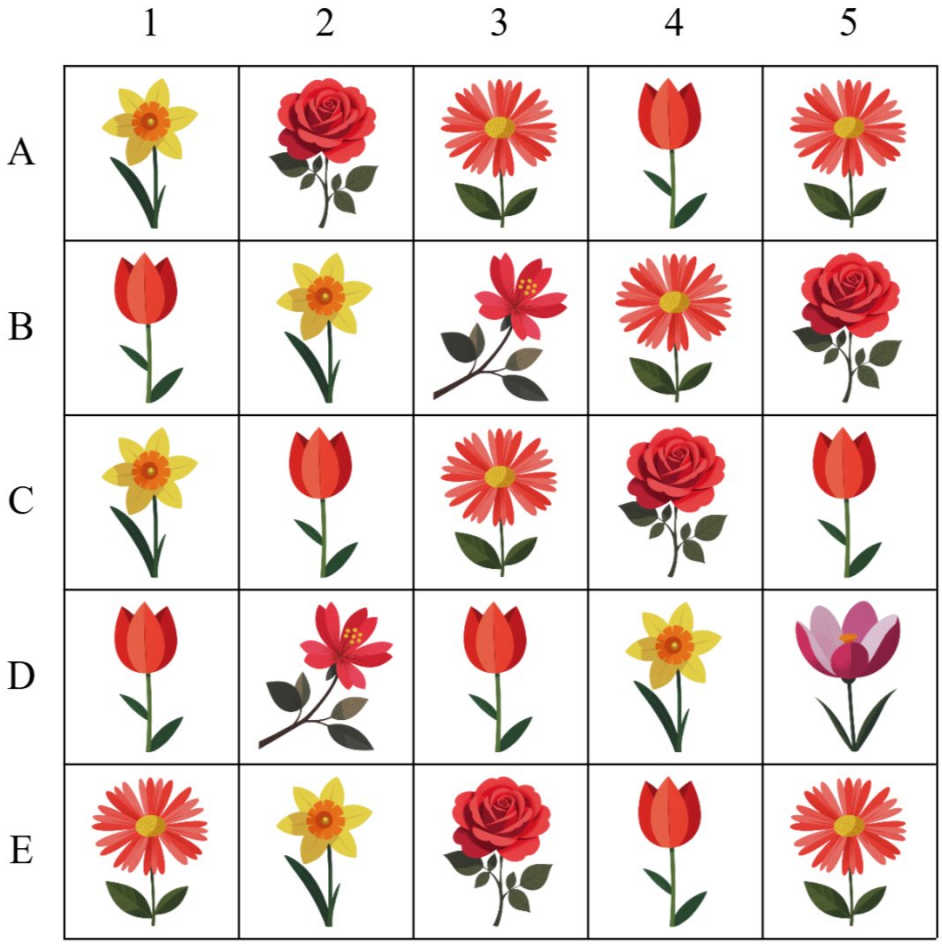

Begin bij D4.
Ga naar het noorden 1 vak.
Ga naar het noorden 1 vak.
Ga naar het westen 2 vakken.
Ga naar het zuiden 3 vakken Waar is de schat?

Made with LessonCraftStudio.com