Schattenjacht

Volg de aanwijzingen en vind de schat!

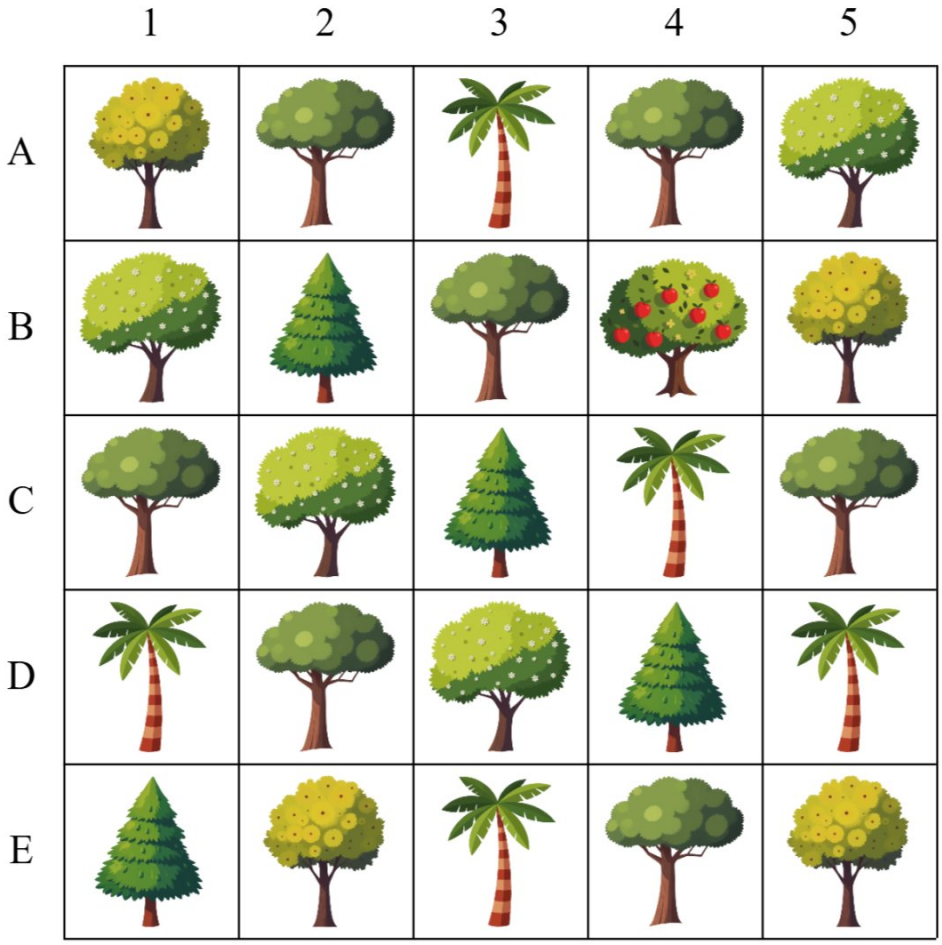

Begin bij B2.
Ga naar het zuiden 1 vak.
Ga naar het westen 1 vak.
Ga naar het oosten 3 vakken.
Ga naar het zuiden 1 vak Waar is de schat?

Made with LessonCraftStudio.com