# Schattenjacht

## Volg de aanwijzingen en vind de schat!

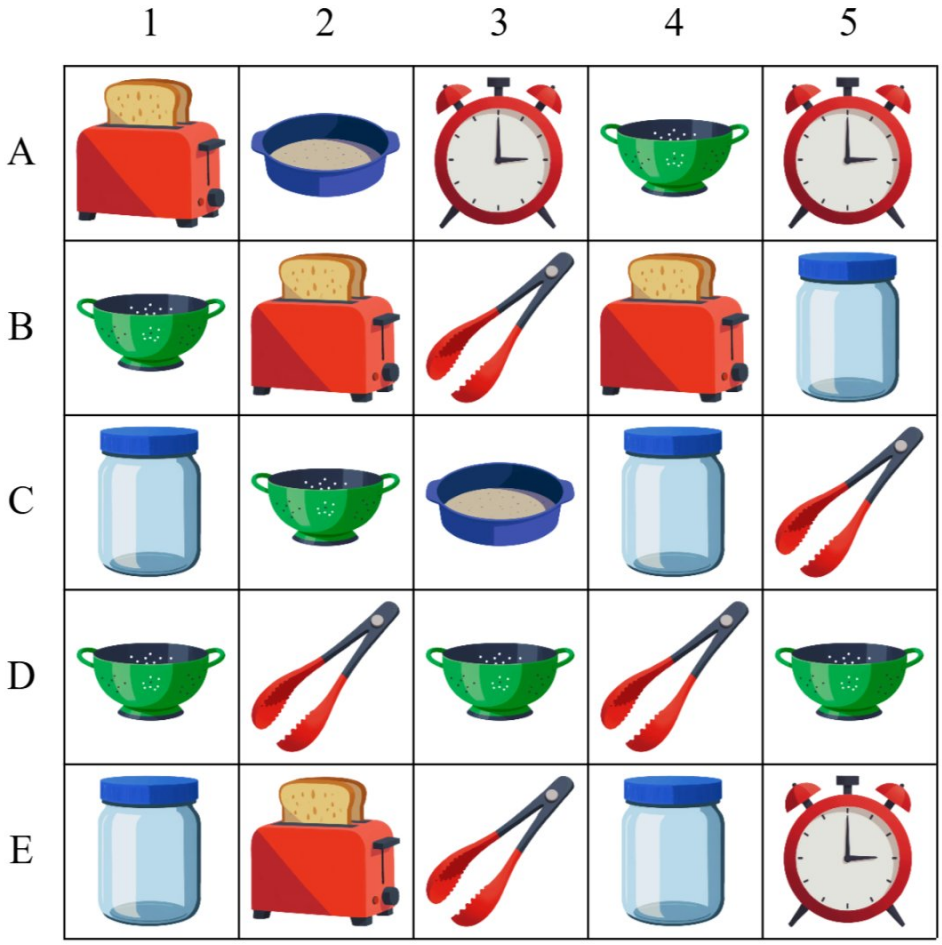

Begin bij D2.
Ga naar het oosten 3 vakken.
Ga naar het noorden 2 vakken.
Ga naar het westen 1 vak.
Ga naar het westen 3 vakken Waar is de schat?

Made with LessonCraftStudio.com