Schattenjacht

Volg de aanwijzingen en vind de schat!

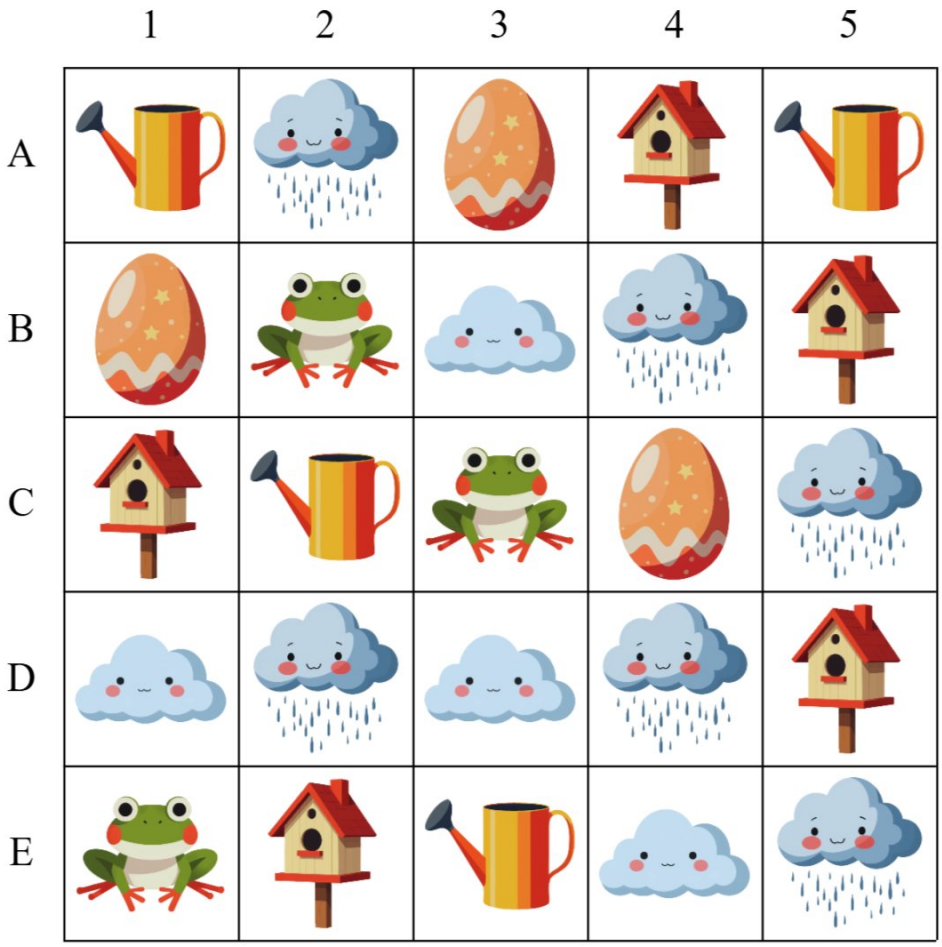

Begin bij A1.
Ga naar het oosten 1 vak.
Ga naar het oosten 1 vak.
Ga naar het oosten 1 vak.
Ga naar het zuiden 1 vak Waar is de schat?

Made with LessonCraftStudio.com