Schattenjacht

Volg de aanwijzingen en vind de schat!

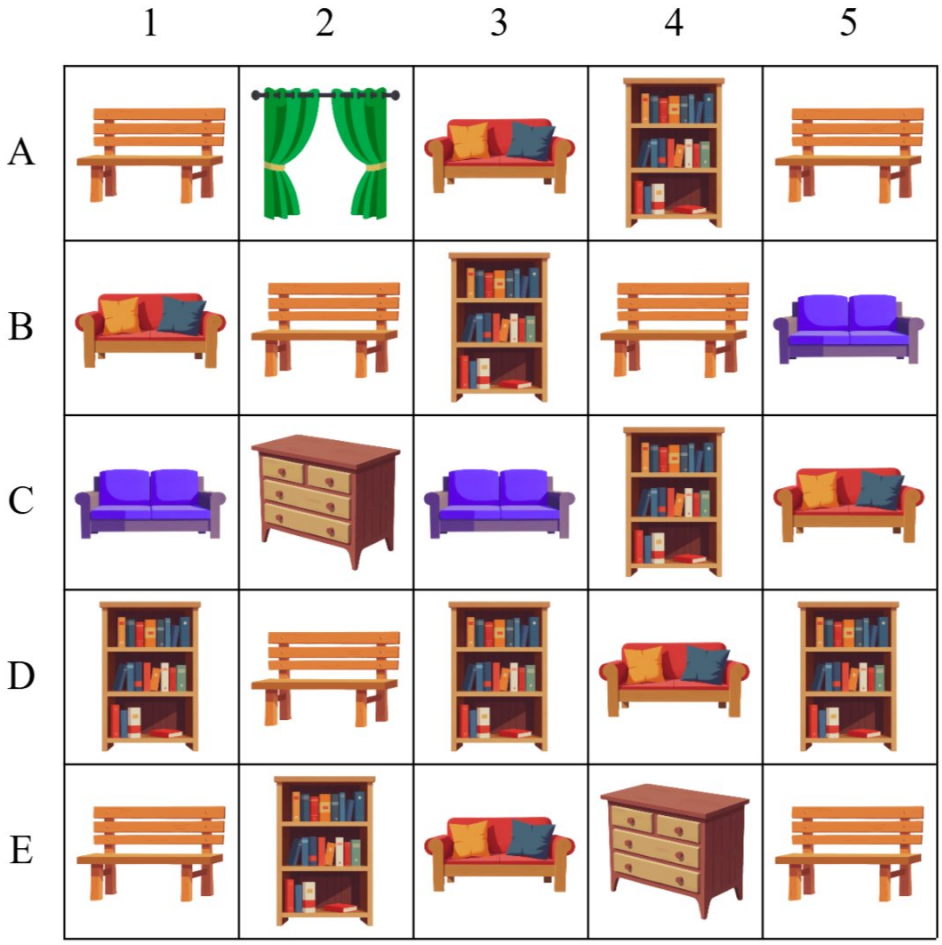

Begin bij E2.
Ga naar het noorden 1 vak.
Ga naar het noorden 3 vakken.
Ga naar het zuiden 2 vakken.
Ga naar het westen 1 vak Waar is de schat?

Made with LessonCraftStudio.com