# Schattenjacht

## Volg de aanwijzingen en vind de schat!

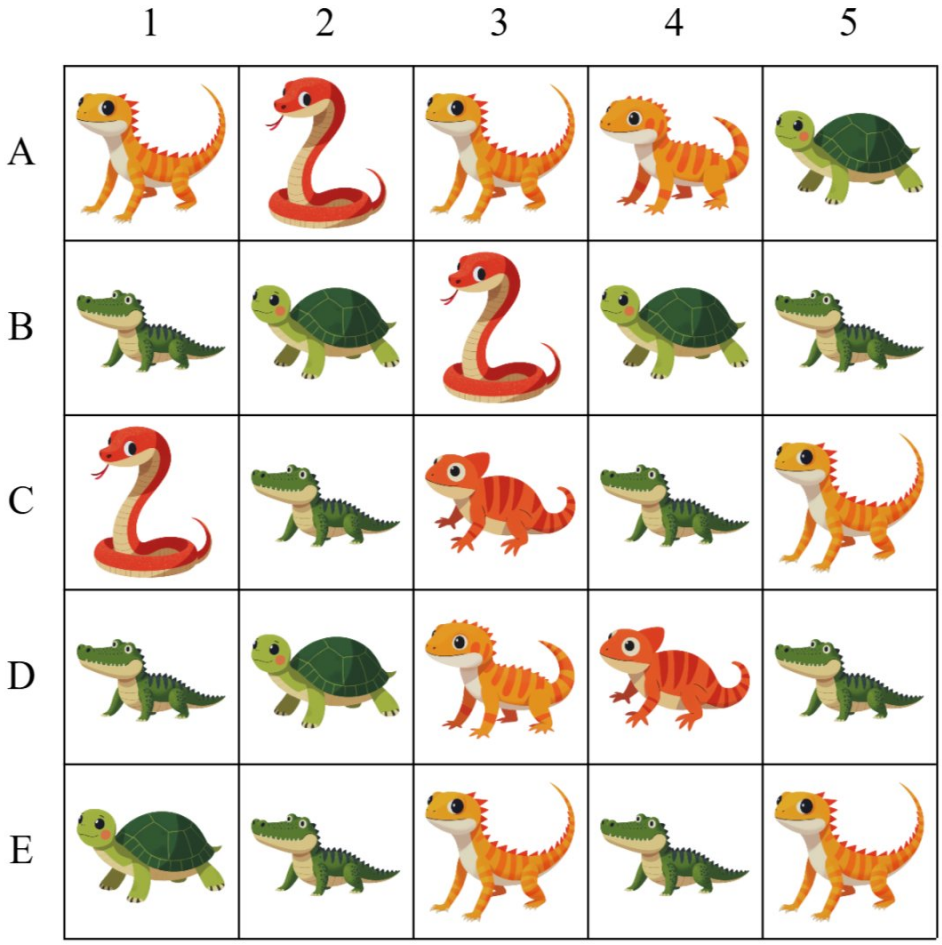

Begin bij D4.
Ga naar het westen 2 vakken.
Ga naar het noorden 3 vakken.
Ga naar het zuiden 3 vakken.
Ga naar het oosten 1 vak Waar is de schat?

Made with LessonCraftStudio.com