Schattenjacht

Volg de aanwijzingen en vind de schat!

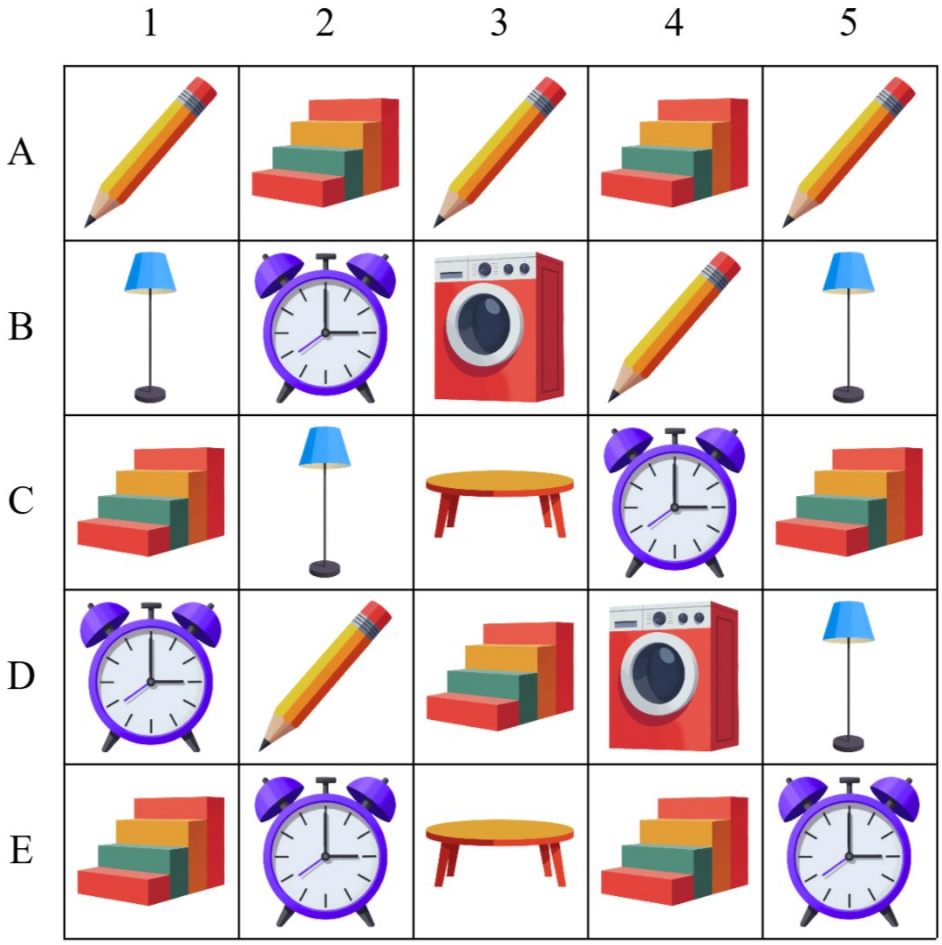

Begin bij A1.
Ga naar het oosten 2 vakken.
Ga naar het oosten 1 vak.
Ga naar het oosten 1 vak.
Ga naar het westen 3 vakken Waar is de schat?

Made with LessonCraftStudio.com