Schattenjacht

Volg de aanwijzingen en vind de schat!

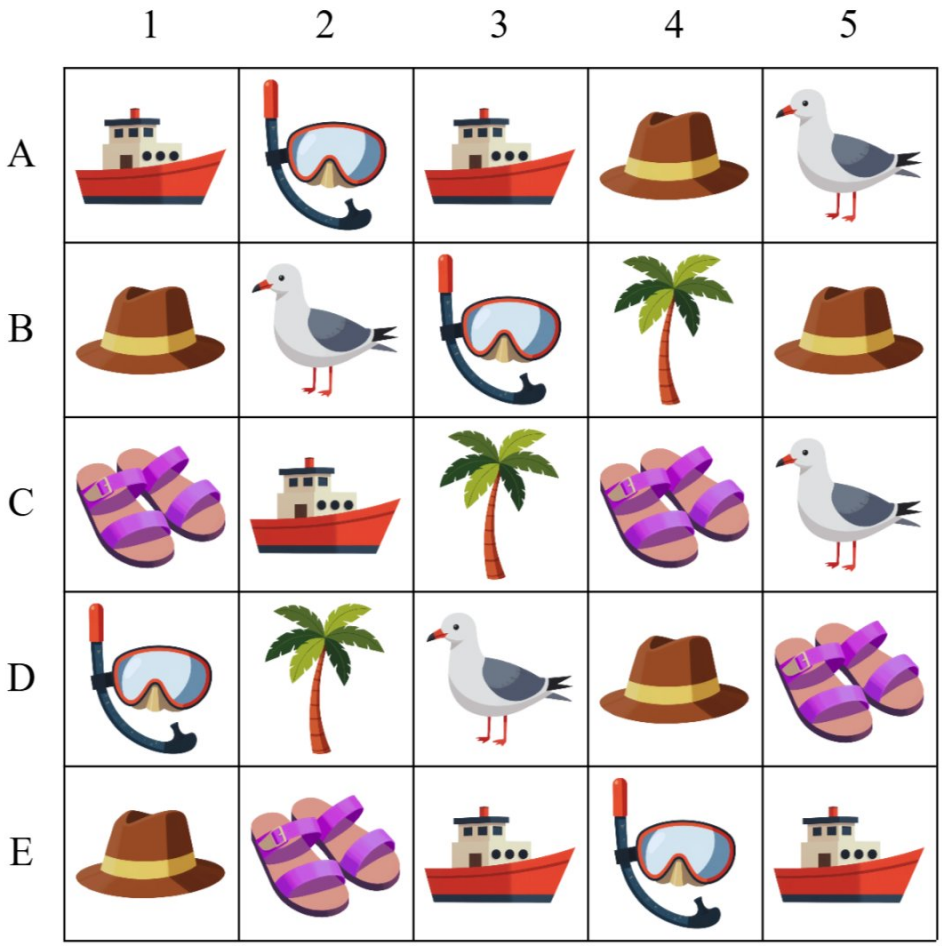

Begin bij C5.
Ga naar het westen 2 vakken.
Ga naar het westen 2 vakken.
Ga naar het noorden 2 vakken.
Ga naar het zuiden 3 vakken Waar is de schat?

Made with LessonCraftStudio.com