Hoeveel samen?

Naam: _____ Datum: _____

Tel beide groepen samen. Schrijf op hoeveel het er in totaal zijn.

1

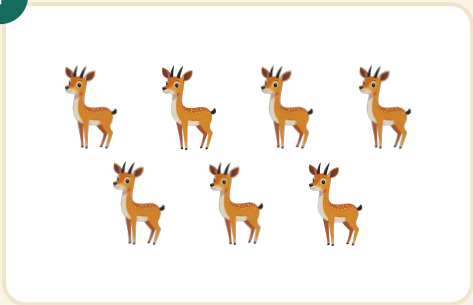

+

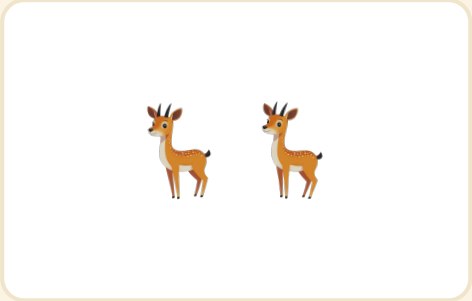

= ☐

2

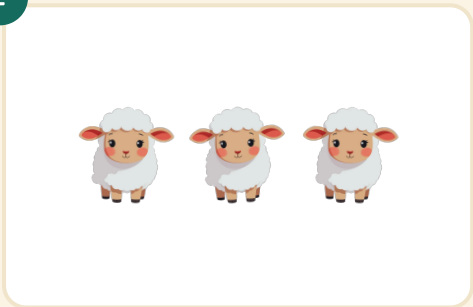

+

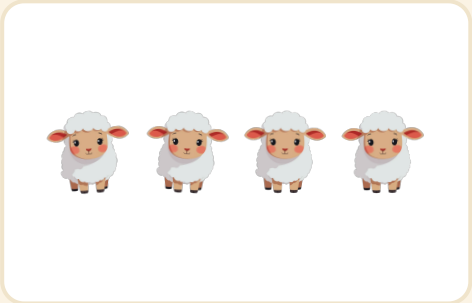

= ☐

3

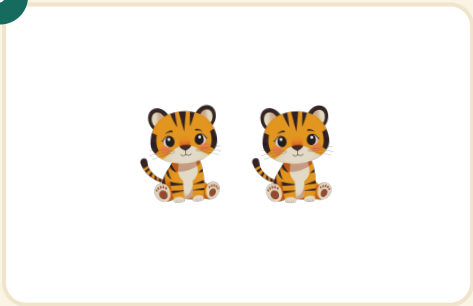

+

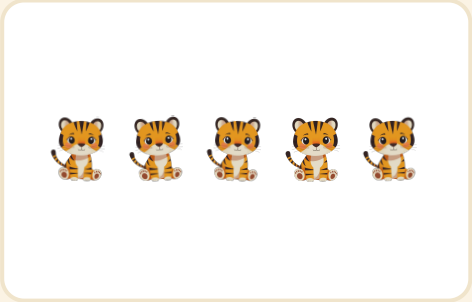

= ☐

4

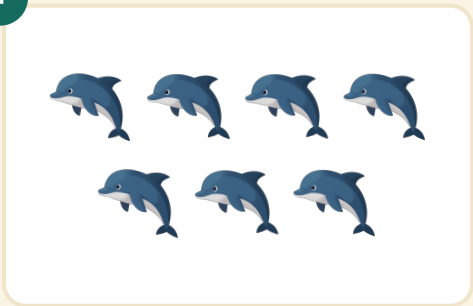

+

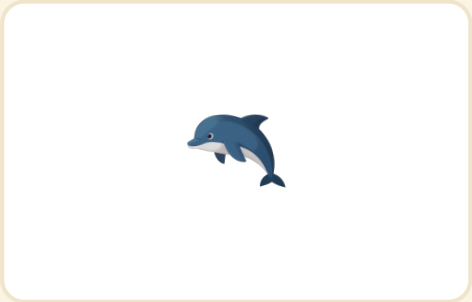

= ☐