Oneven of even?

Naam: _____ Datum: _____

Maak paren! Als er één overblijft, is het getal oneven.

1

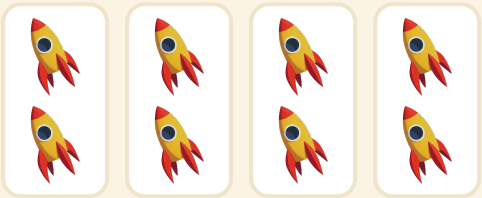

8 → oneven even

2

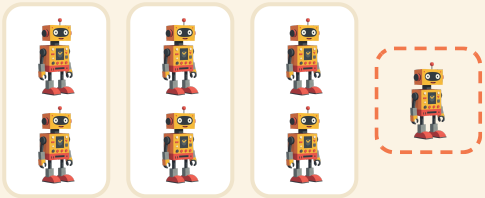

7 → oneven even

3

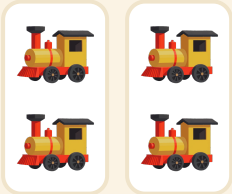

4 → oneven even

4

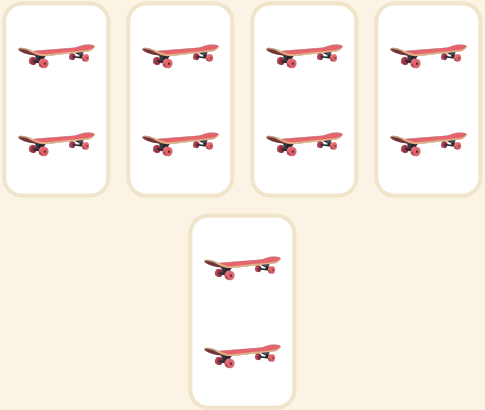

10 → oneven even