Voorzetsels

Voltooi elke zin met het juiste voorzetsel!

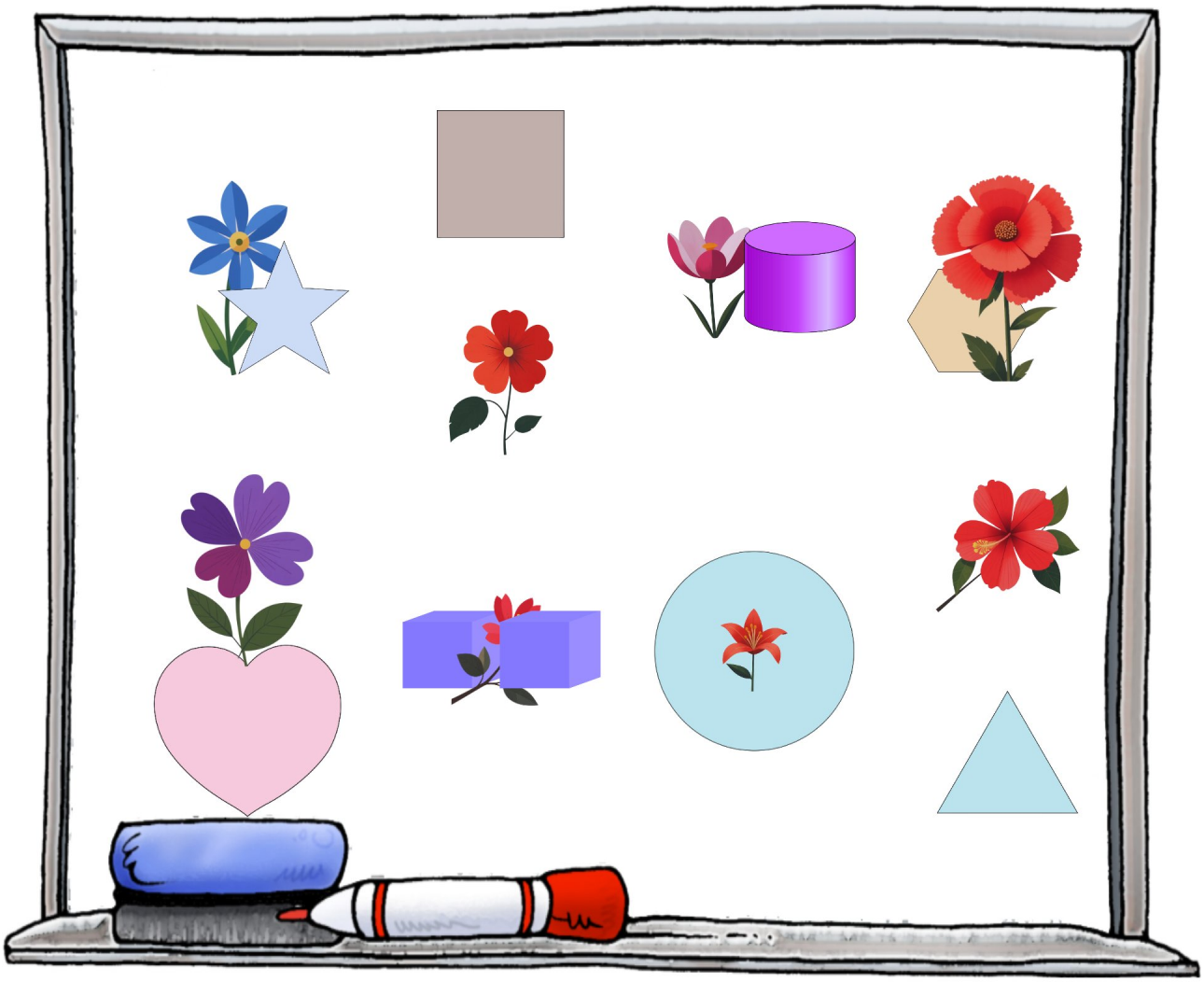

1. is _____ de ster.
2. is _____ het vierkant.
3. is _____ de cilinder.
4. is _____ het zeshoek.
5. is _____ het hart.
6. is _____ kubussen.
7. is _____ de cirkel.
8. is _____ het driehoek.

Made with LessonCraftStudio.com