Voorzetsels

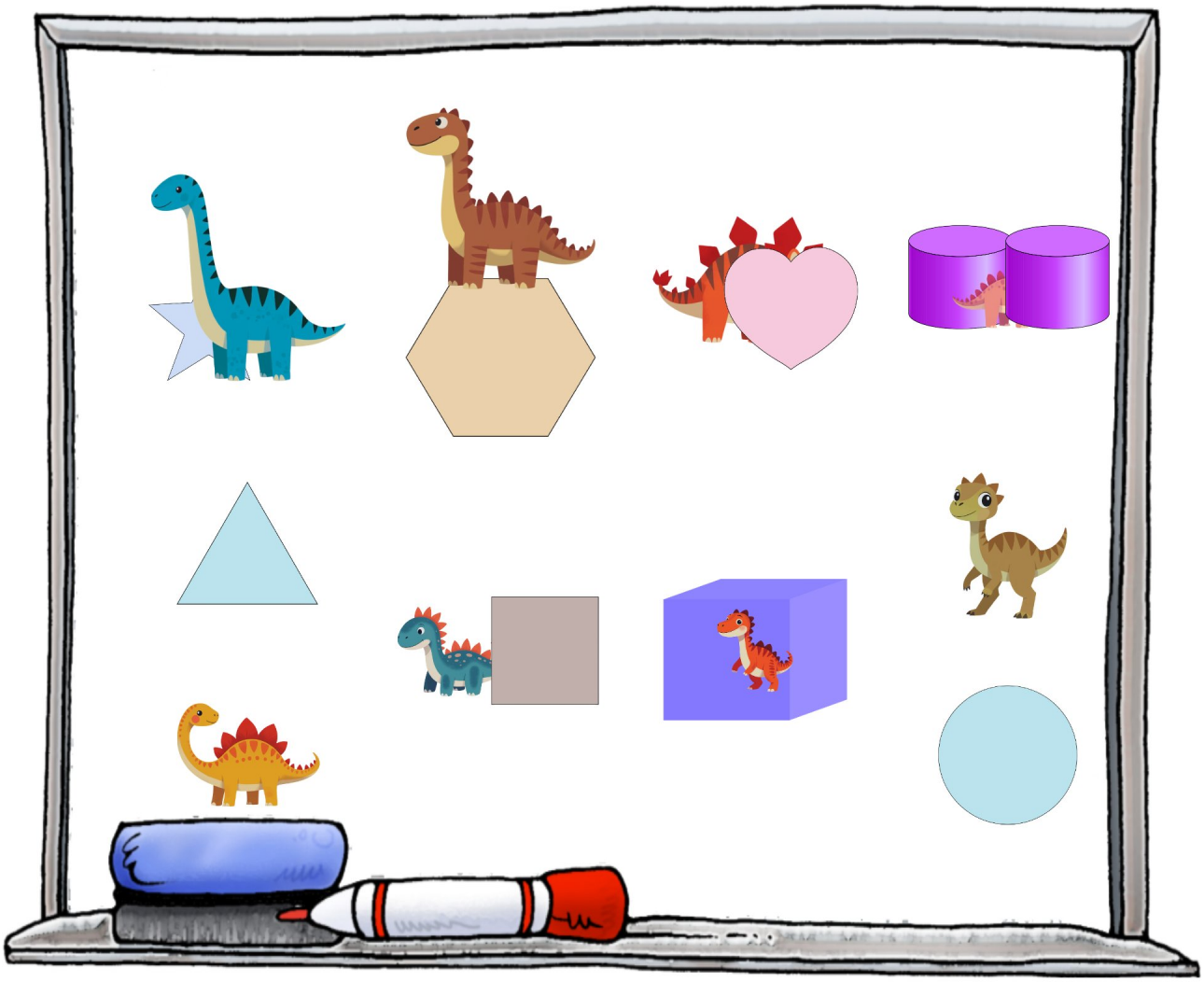

Voltooi elke zin met het juiste voorzetsel!

1. is _____ de ster.
2. is _____ het zeshoek.
3. is _____ het hart.
4. is _____ cilinders.
5. is _____ het driehoek.
6. is _____ het vierkant.
7. is _____ de kubus.
8. is _____ de cirkel.

Made with LessonCraftStudio.com