Voorzetsels

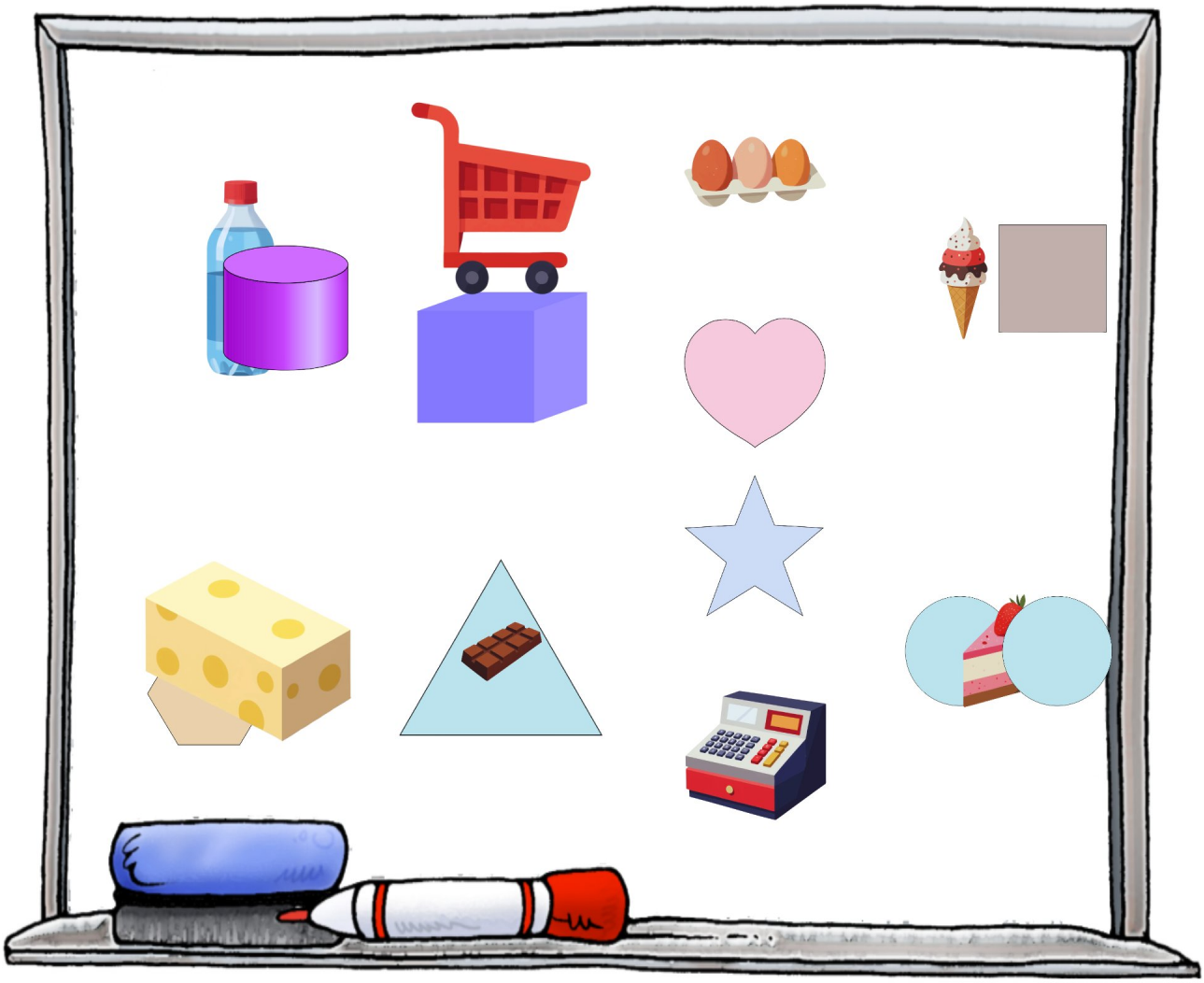

Voltooi elke zin met het juiste voorzetsel!

1. 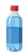 is _____ de cilinder.
2. 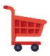 is _____ de kubus.
3. 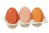 is _____ het hart.
4. 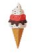 is _____ het vierkant.
5. 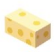 is _____ het zeshoek.
6. 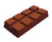 is _____ het driehoek.
7. 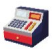 is _____ de ster.
8. 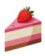 is _____ cirkels.

Made with LessonCraftStudio.com