Voorzetsels

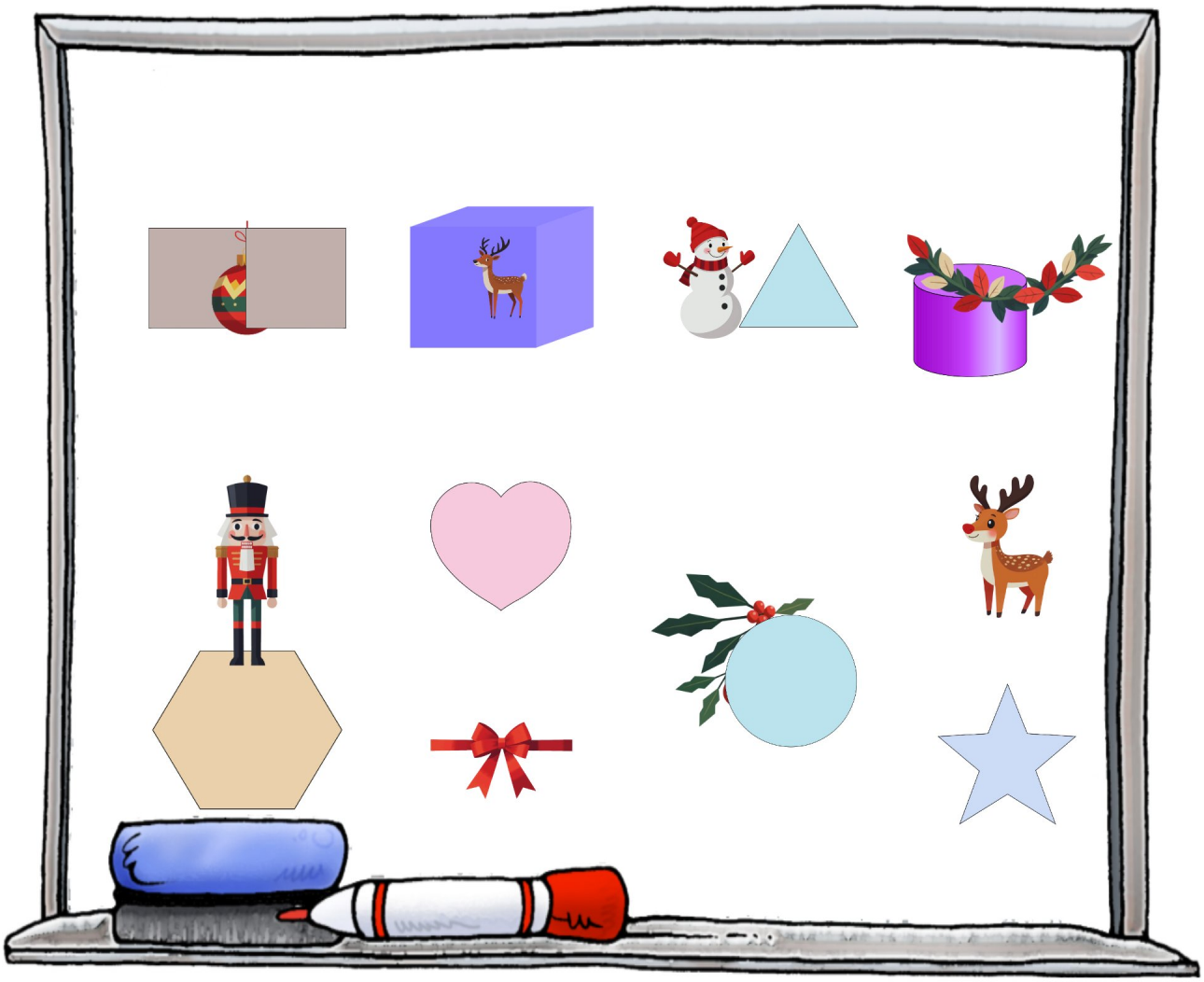

Voltooi elke zin met het juiste voorzetsel!

1. is _____ vierkanten.
2. is _____ de kubus.
3. is _____ het driehoek.
4. is _____ de cilinder.
5. is _____ het zeshoek.
6. is _____ het hart.
7. is _____ de cirkel.
8. is _____ de ster.

Made with LessonCraftStudio.com