Voorzetsels

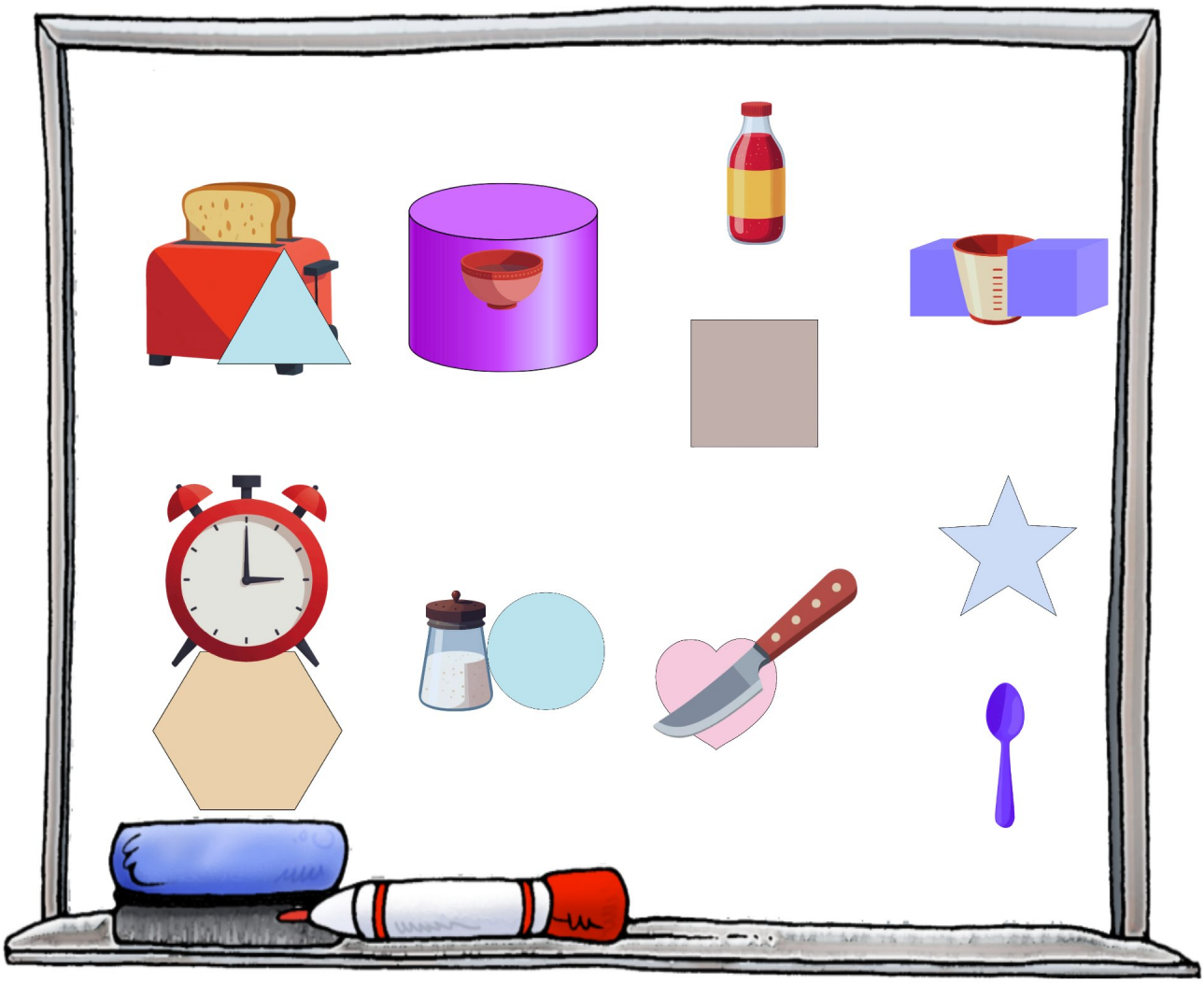

Voltooi elke zin met het juiste voorzetsel!

1. 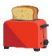 is _____ het driehoek.
2. 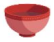 is _____ de cilinder.
3. 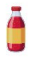 is _____ het vierkant.
4. 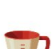 is _____ kubussen.
5. 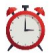 is _____ het zeshoek.
6. 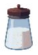 is _____ de cirkel.
7. 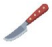 is _____ het hart.
8. 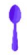 is _____ de ster.

Made with LessonCraftStudio.com