Voorzetsels

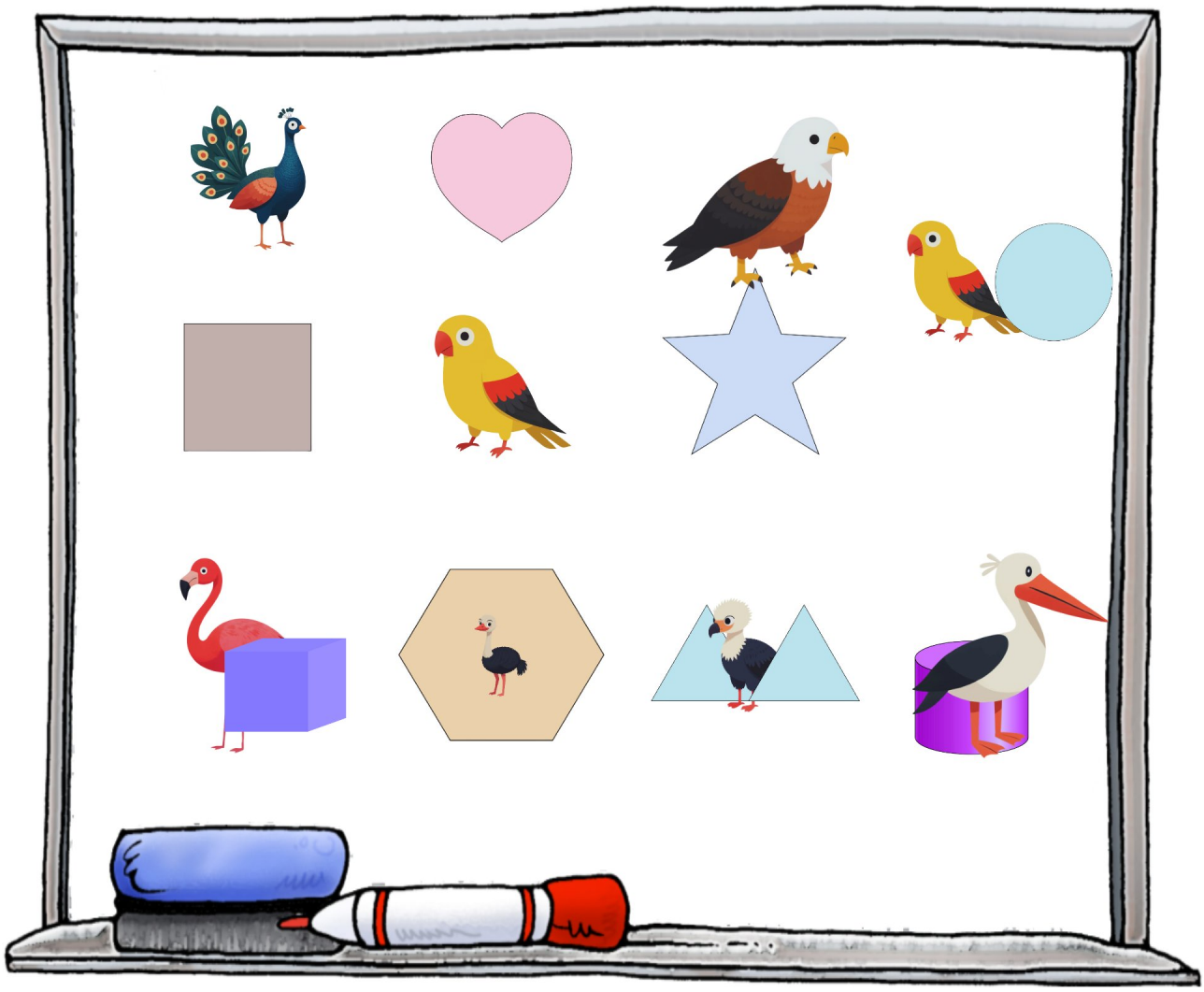

Voltooi elke zin met het juiste voorzetsel!

1. 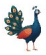 is boven het vierkant.
2. 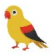 is onder het hart.
3. 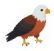 is bovenop de ster.
4. 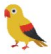 is naast de cirkel.
5. 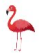 is achter de kubus.
6. 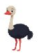 is in het zeshoek.
7. 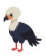 is tussen driehoeken.
8. 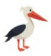 is voor de cilinder.

Made with LessonCraftStudio.com