Gøy Addisjon

Tell bildene, legg til tallet og skriv svaret ditt!

1. 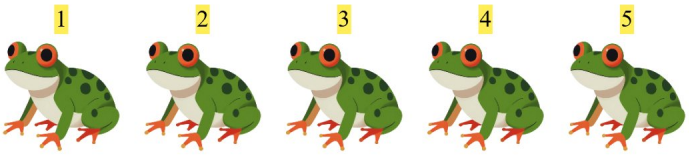

+ 1 — 5 + 1 = 6

2. 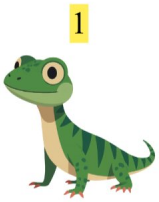

+ 5 — 1 + 5 = 6

3. 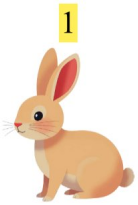

+ 1 — 1 + 1 = 2

4. 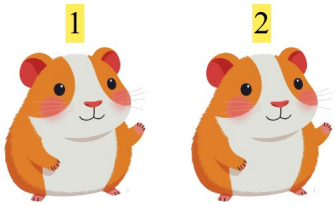

+ 3 — 2 + 3 = 5

5. 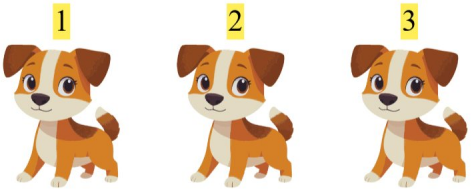

+ 2 — 3 + 2 = 5

6. 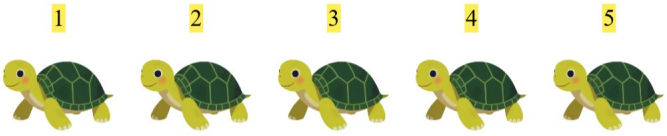

+ 3 — 5 + 3 = 8

Made with LessonCraftStudio.com